**Тренировочная работа по ИНФОРМАТИКЕ**
**11 класс**
18 января 2017 года
Вариант ИН10303

Выполнена: ФИО_____ класс _____

## Инструкция по выполнению работы

Работа состоит из двух частей, включающих в себя 27 заданий. Часть 1 содержит 23 задания с кратким ответом. Часть 2 содержит 4 задания с развёрнутым ответом.

На выполнение работы отводится 3 часа 55 минут (235 минут).

Ответы к заданиям 1–23 записываются в виде числа, последовательности букв или цифр.

Для выполнения заданий 24–27 Вам необходимо написать развёрнутый ответ в произвольной форме.

При выполнении заданий можно пользоваться черновиком. Записи в черновике не учитываются при оценивании работы.

Баллы, полученные Вами за выполненные задания, суммируются. Постарайтесь выполнить как можно больше заданий и набрать наибольшее количество баллов.

***Желаем успеха!***

© СтатГрад 2016−2017 уч. г. Публикация в Интернете или печатных изданиях без письменного согласия СтатГрад запрещена

В заданиях используются следующие соглашения.

1. Обозначения для логических связок (операций):
a) *отрицание* (инверсия, логическое НЕ) обозначается ¬ (например, ¬A);
b) *конъюнкция* (логическое умножение, логическое И) обозначается ∧ (например, A ∧ B) либо & (например, A & B);
c) *дизъюнкция* (логическое сложение, логическое ИЛИ) обозначается ∨ (например, A ∨ B) либо | (например, A | B);
d) *следование* (импликация) обозначается → (например, A → B);
e) *тождество* обозначается ≡ (например, A ≡ B); выражение A ≡ B истинно тогда и только тогда, когда значения A и B совпадают (либо они оба истинны, либо они оба ложны);
f) символ 1 используется для обозначения истины (истинного высказывания); символ 0 – для обозначения лжи (ложного высказывания).

2. Два логических выражения, содержащие переменные, называются *равносильными* (эквивалентными), если значения этих выражений совпадают при любых значениях переменных. Так, выражения A → B и (¬A) ∨ B равносильны, а A ∨ B и A ∧ B неравносильны (значения выражений разные, например, при A = 1, B = 0).

3. Приоритеты логических операций: инверсия (отрицание), конъюнкция (логическое умножение), дизъюнкция (логическое сложение), импликация (следование), тождество. Таким образом, ¬A ∧ B ∨ C ∧ D означает то же, что и ((¬A) ∧ B) ∨ (C ∧ D).
Возможна запись A ∧ B ∧ C вместо (A ∧ B) ∧ C. То же относится и к дизъюнкции: возможна запись A ∨ B ∨ C вместо (A ∨ B) ∨ C.

4. Обозначения Мбайт и Кбайт используются в традиционном для информатики смысле – как обозначения единиц измерения, соотношение которых с единицей «байт» выражается степенью двойки.

© СтатГрад 2016−2017 уч. г. Публикация в Интернете или печатных изданиях без письменного согласия СтатГрад запрещена

## Часть 1

***Ответами к заданиям 1–23 являются число, последовательность букв или цифр. Впишите ответы в указанном месте <u>без пробелов, запятых и других дополнительных символов</u>.***

**1** Сколько существует натуральных чисел $x$, для которых выполнено неравенство $11011000_2 \le x \le DF_{16}$?
В ответе укажите только количество чисел, сами числа писать не нужно.

Ответ: _____.

**2** Логическая функция $F$ задаётся выражением $(x \to y) \wedge (y \to z)$.
На рисунке приведён фрагмент таблицы истинности функции $F$.
Определите, какому столбцу таблицы истинности функции $F$ соответствует каждая из переменных $x$, $y$, $z$.

| Переменная 1 | Переменная 2 | Переменная 3 | Функция |
|---|---|---|---|
| ??? | ??? | ??? | F |
| 1 | 1 | 0 | 1 |
| 1 | 0 | 0 | 1 |

В ответе напишите буквы $x$, $y$, $z$ в том порядке, в котором идут соответствующие им столбцы (сначала буква, соответствующая первому столбцу, затем – буква, соответствующая второму столбцу, и т. д.). Буквы в ответе пишите подряд, никаких разделителей между буквами ставить не нужно.
*Пример.* Пусть задано выражение $x \to y$, зависящее от двух переменных – $x$ и $y$, и таблица истинности:

| Переменная 1 | Переменная 2 | Функция |
|---|---|---|
| ??? | ??? | *F* |
| 0 | 0 | 1 |
| 0 | 1 | 0 |
| 1 | 0 | 1 |
| 1 | 1 | 1 |

Тогда первому столбцу соответствует переменная $y$, а второму столбцу соответствует переменная $x$. В ответе нужно написать: $yx$.

Ответ: _____.

© СтатГрад 2016−2017 уч. г. Публикация в Интернете или печатных изданиях без письменного согласия СтатГрад запрещена

**3**

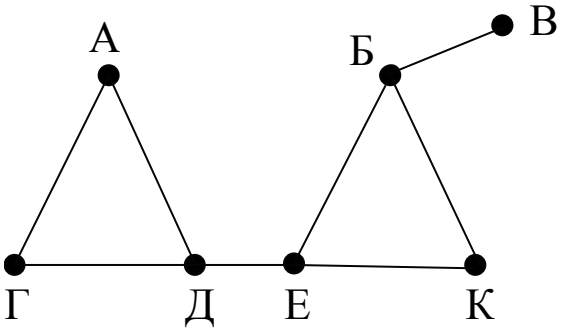

На рисунке схема дорог Н-ского района изображена в виде графа, в таблице содержатся сведения о длине этих дорог в километрах.

| | П1 | П2 | П3 | П4 | П5 | П6 | П7 |
|---|---|---|---|---|---|---|---|
| **П1** | | 10 | | | | | 12 |
| **П2** | 10 | | | | | | 8 |
| **П3** | | | | | 11 | 15 | |
| **П4** | | | | | | 5 | |
| **П5** | | | 11 | | | 13 | 6 |
| **П6** | | | 15 | 5 | 13 | | |
| **П7** | 12 | 8 | | | 6 | | |

Так как таблицу и схему рисовали независимо друг от друга, то нумерация населённых пунктов в таблице никак не связана с буквенными обозначениями на графе. Определите длину дороги из пункта Б в пункт Е. В ответе запишите целое число.
ВНИМАНИЕ! Длины отрезков на схеме не отражают длины дорог.

Ответ: _____.

© СтатГрад 2016−2017 уч. г. Публикация в Интернете или печатных изданиях без письменного согласия СтатГрад запрещена

**4** Ниже представлены две таблицы из базы данных. Каждая строка таблицы 2 содержит информацию о ребёнке и об одном из его родителей. Информация представлена значением поля ID в соответствующей строке таблицы 1. Укажите в ответе идентификационный номер (ID) дяди Симоняна П.А.
*Пояснение:* дядей считается брат отца или матери.

**Таблица 1**

| ID | Фамилия_И.О. | Пол |
|---|---|---|
| 113 | Симонян П.А. | М |
| 1209 | Чивадзе И.А. | М |
| 1474 | Чивадзе А.К. | М |
| 1841 | Симонян А.П | М |
| 3114 | Чивадзе П.И. | М |
| 4299 | Блок А.А | Ж |
| 5113 | Черных А.А. | М |
| 7115 | Билич Н.А. | Ж |
| 7259 | Чивадзе Т.Х. | Ж |
| 8127 | Билич В.А. | Ж |
| 8202 | Чивадзе Е.А. | Ж |
| 8301 | Гриб С.А. | Ж |
| 9567 | Черных Л.П. | Ж |
| 9823 | Чивадзе Т.И. | Ж |
| … | … | … |

**Таблица 2**

| ID_Родителя | ID_Ребёнка |
|---|---|
| 8202 | 113 |
| 1841 | 113 |
| 1474 | 1209 |
| 9567 | 1209 |
| 1209 | 3114 |
| 7259 | 3114 |
| 8202 | 8127 |
| 1841 | 8127 |
| 1474 | 8202 |
| 9567 | 8202 |
| 8202 | 8301 |
| 1841 | 8301 |
| 1209 | 9823 |
| 7259 | 9823 |
| … | … |

Ответ: _____.

**5** По каналу связи с помощью равномерного двоичного кода передаются сообщения, содержащие только 4 буквы: Ц, Ч, Ш, Щ; для кодировки букв используются кодовые слова длины 5. При этом для набора кодовых слов выполнено такое свойство: *любые два слова из набора отличаются не менее чем в трёх позициях*.
Это свойство важно для расшифровки сообщений при наличии помех.
Для кодирования букв Ц, Ч, Ш используются 5-битовые кодовые слова:
Ц: `01111`, Ч: `00001`, Ш: `11000`.
5-битовый код для буквы Щ начинается с 1 и заканчивается 0. Определите кодовое слово для буквы Щ.

Ответ: _____.

© СтатГрад 2016−2017 уч. г. Публикация в Интернете или печатных изданиях без письменного согласия СтатГрад запрещена

**6** У исполнителя Калькулятор1 две команды, которым присвоены номера:

**1. прибавь 1**

**2. умножь на 5**

Выполняя первую из них, Калькулятор1 прибавляет к числу на экране 1, а выполняя вторую, умножает это число на 5.

Программа для этого исполнителя – это последовательность номеров команд. Например, программа 121 задаёт такую последовательность команд:

**прибавь 1**

**умножь на 5**

**прибавь 1**

Эта программа преобразует, например, число 7 в число 41.

Запишите в ответе программу, которая содержит не более шести команд и переводит **число 1** в **число 77**.

Ответ: _____.

**7** В ячейки диапазона C2:F6 электронной таблицы записаны числа, как показано на рисунке.

| | A | B | C | D | E | F |
|---|---|---|---|---|---|---|
| **1** | | | | | | |
| **2** | | | 1 | 10 | 100 | 1000 |
| **3** | | | 2 | 20 | 200 | 2000 |
| **4** | | | 3 | 30 | 300 | 3000 |
| **5** | | | 4 | 40 | 400 | 4000 |
| **6** | | | 5 | 50 | 500 | 5000 |

В ячейке B2 записали формулу =D$2 + $F3. После этого ячейку B2 скопировали в ячейку A1. Какое число будет показано в ячейке A1?

*Примечание:* знак $ используется для обозначения абсолютной адресации.

Ответ: _____.

© СтатГрад 2016−2017 уч. г. Публикация в Интернете или печатных изданиях без письменного согласия СтатГрад запрещена

**8** Запишите число, которое будет напечатано в результате выполнения следующей программы. Для Вашего удобства программа представлена на пяти языках программирования.

**Бейсик**

```
DIM S, N AS INTEGER
S = 0
N = 0
WHILE S*S < 99
  S = S + 1
  N = N + 2
WEND
PRINT N
```

**Python**

```
s = 0
n = 0
while s*s < 99:
    s = s + 1
    n = n + 2
print(n)
```

**Алгоритмический язык**

```
алг
нач
  цел s, n
  n := 0
  s := 0
  нц пока s*s < 99
    s := s + 1
    n := n + 2
  кц
  вывод n
кон
```

**Паскаль**

```
var s, n: integer;
begin
  s := 0;
  n := 0;
  while s*s < 99 do
  begin
    s := s + 1;
    n := n + 2
  end;
  writeln(n)
end.
```

**Си**

```
#include <stdio.h>
int main()
{
   int s = 0, n = 0;
   while (s*s < 99) {
      s = s + 1;
      n = n + 2;
   }
   printf("%d\n", n);
   return 0;
}
```

Ответ: _____.

**9** Производится четырёхканальная (квадро) звукозапись с частотой дискретизации 32 кГц и 64-битным разрешением. Запись длится 2 минуты, её результаты записываются в файл, сжатие данных не производится. Определите приблизительно размер полученного файла (в Мбайт). В качестве ответа укажите ближайшее к размеру файла целое число, кратное 10.

Ответ: _____.

© СтатГрад 2016−2017 уч. г. Публикация в Интернете или печатных изданиях без письменного согласия СтатГрад запрещена

**10** Ольга составляет таблицу кодовых слов для передачи сообщений, каждому сообщению соответствует своё кодовое слово. В качестве кодовых слов Ольга использует 4-буквенные слова, в которых есть только буквы A, B, C, D, X, Y, Z. При этом первая буква кодового слова – это буква X, Y или Z, а далее в кодовом слове буквы X, Y и Z не встречаются. Сколько различных кодовых слов может использовать Ольга?

Ответ: _____.

**11** Ниже на пяти языках программирования записаны две рекурсивные функции: *F* и *G*.

**Бейсик**

```
FUNCTION F(n)
  IF n > 2 THEN
    F = F(n - 1) +G(n - 2)
  ELSE
    F = 2
  END IF
END FUNCTION

FUNCTION G(n)
  IF n > 2 THEN
    G = G(n - 1) + F(n - 2)
  ELSE
    G = 2
  END IF
END FUNCTION
```

**Паскаль**

```
function F(n: integer): integer;
begin
  if n > 2 then
    F := F(n - 1) + G(n - 2)
  else
    F := 2;
end;

function G(n: integer): integer;
begin
  if n > 2 then
    G := G(n - 1) + F(n - 2)
  else
    G := 2;
end;
```

**Си**

```
int F(int n)
{
  if (n > 2)
    return F(n-1) + G(n-2);
  else return 2;
}

int G(int n)
{
  if (n > 2)
    return G(n-1) + F(n-2);
  else return 2;
}
```

**Алгоритмический язык**

```
алг цел F(цел n)
нач
  если n > 2
    то
      знач := F(n - 1)+G(n - 2)
    иначе
      знач := 2
  все
кон

алг цел G(цел n)
нач
  если n > 2
    то
      знач := G(n - 1)+F(n - 2)
    иначе
      знач := 2
  все
кон
```

© СтатГрад 2016−2017 уч. г. Публикация в Интернете или печатных изданиях без письменного согласия СтатГрад запрещена

| **Python** | |
|---|---|
| `def F(n):`<br>`  if n > 2:`<br>`  return F(n-1)+ G(n-2)`<br>`  else: return 2`<br><br>`def G(n):`<br>`  if n > 2:`<br>`  return G(n-1)+ F(n-2)`<br>`  else: return 2` | |

Чему будет равно значение, вычисленное при выполнении вызова $F(6)$?

Ответ: _____.

**12** В терминологии сетей TCP/IP маской сети называется двоичное число, определяющее, какая часть IP-адреса узла сети относится к адресу сети, а какая – к адресу самого узла в этой сети. Обычно маска записывается по тем же правилам, что и IP-адрес. Адрес сети получается в результате применения поразрядной конъюнкции к заданному IP-адресу узла и маске.
По заданным IP-адресу узла и маске определите адрес сети.
IP-адрес узла: 135.12.166.217
Маска: 255.255.248.0
При записи ответа выберите из приведённых в таблице чисел четыре элемента IP-адреса и запишите в нужном порядке соответствующие им буквы без использования точек.

| ***A*** | ***B*** | ***C*** | ***D*** | ***E*** | ***F*** | ***G*** | ***H*** |
|---|---|---|---|---|---|---|---|
| 170 | 168 | 160 | 135 | 132 | 16 | 12 | 0 |

*Пример.*
*Пусть искомый IP-адрес 191.153.128.0, и дана таблица*

| ***A*** | ***B*** | ***C*** | ***D*** | ***E*** | ***F*** | ***G*** | ***H*** |
|---|---|---|---|---|---|---|---|
| 255 | 167 | 128 | 0 | 153 | 8 | 191 | 192 |

*В этом случае правильный ответ будет записан в виде: GECD.*

Ответ: _____.

© СтатГрад 2016−2017 уч. г. Публикация в Интернете или печатных изданиях без письменного согласия СтатГрад запрещена

**13** При регистрации в компьютерной системе каждому пользователю выдаётся пароль, состоящий из 15 символов и содержащий только символы из 8-символьного набора: *A, B, C, D, E, F, G, H.* В базе данных для хранения сведений о каждом пользователе отведено одинаковое минимально возможное целое число байт. При этом используют посимвольное кодирование паролей, все символы кодируют одинаковым минимально возможным количеством бит. Кроме собственно пароля для каждого пользователя в системе хранятся дополнительные сведения, для чего выделено целое число байт, одно и то же для всех пользователей.
Для хранения сведений о 20 пользователях потребовалось 320 байт. Сколько байт выделено для хранения дополнительных сведений об одном пользователе? В ответе запишите только целое число – количество байт.

Ответ: _____.

**14** Исполнитель РОБОТ умеет перемещаться по прямоугольному лабиринту, начерченному на плоскости, разбитой на клетки. Между соседними по сторонам клетками может стоять стена.
Система команд исполнителя РОБОТ содержит восемь команд. Четыре команды – это команды-приказы:

| | | | |
|---|---|---|---|
| **вверх** | **вниз** | **влево** | **вправо** |

При выполнении любой из этих команд РОБОТ перемещается на одну клетку соответственно: вверх ↑, вниз ↓, влево ←, вправо →.
Четыре команды проверяют истинность условия отсутствия стены у каждой стороны той клетки, где находится РОБОТ:

| | | | |
|---|---|---|---|
| **сверху свободно** | **снизу свободно** | **слева свободно** | **справа свободно** |

Цикл
ПОКА *условие*
  *последовательность команд*
КОНЕЦ ПОКА
выполняется, пока условие истинно.
В конструкции
ЕСЛИ *условие*
  ТО *команда1*
  ИНАЧЕ *команда2*
КОНЕЦ ЕСЛИ
выполняется *команда1* (если условие истинно) или *команда2* (если условие ложно).
В конструкциях ПОКА и ЕСЛИ условие может содержать команды проверки, а также слова И, ИЛИ, НЕ, обозначающие логические операции.
Если РОБОТ начнёт движение в сторону находящейся рядом с ним стены, то он разрушится и программа прервётся.

© СтатГрад 2016−2017 уч. г. Публикация в Интернете или печатных изданиях без письменного согласия СтатГрад запрещена

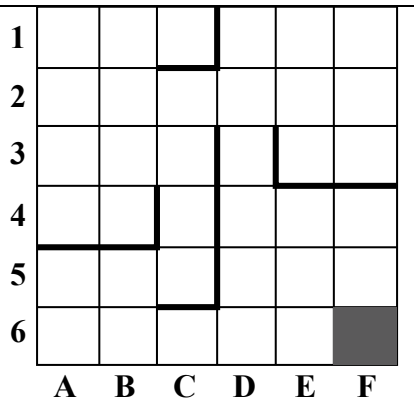

Сколько клеток лабиринта соответствуют требованию, что, начав движение в этой клетке и выполнив предложенную программу, РОБОТ уцелеет и остановится в закрашенной клетке (клетка F6)?

```
НАЧАЛО
  ПОКА снизу свободно ИЛИ справа свободно
    ЕСЛИ справа свободно
      ТО вправо
      ИНАЧЕ вниз
    КОНЕЦ ЕСЛИ
  КОНЕЦ ПОКА
КОНЕЦ
```

Ответ: _____.

**15**

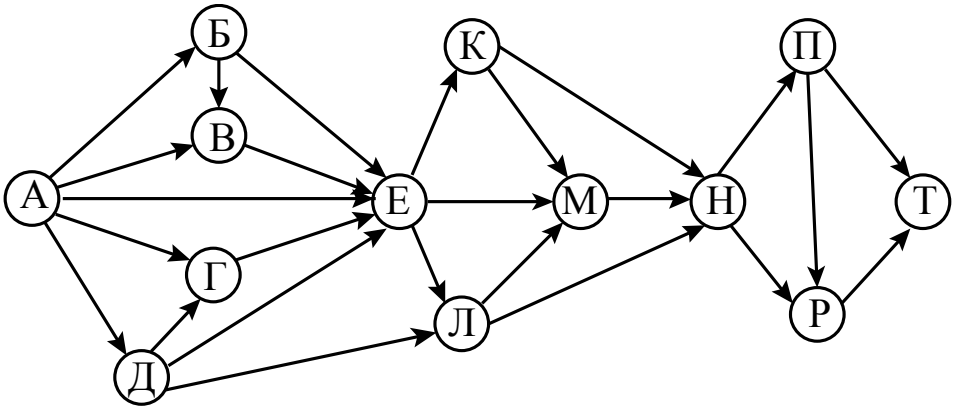

На рисунке – схема дорог, связывающих города А, Б, В, Г, Д, Е, К, Л, М, Н, П, Р, Т. По каждой дороге можно двигаться только в одном направлении, указанном стрелкой.
Сколько существует различных путей из города А в город Т?

Ответ: _____.

**16** Решите уравнение:

$$101_{N+1} = 101_N + 15_8$$

Ответ запишите в десятичной системе счисления.

Ответ: _____.

© СтатГрад 2016−2017 уч. г. Публикация в Интернете или печатных изданиях без письменного согласия СтатГрад запрещена

**17** В языке запросов поискового сервера для обозначения логической операции «ИЛИ» используется символ «|», а для обозначения логической операции «И» – символ «&».
В таблице приведены запросы и количество найденных по ним страниц некоторого сегмента сети Интернет.

| **Запрос** | **Найдено страниц (в тысячах)** |
|---|---|
| *Токио & Осака* | 290 |
| *Токио & (Иокогама \| Осака)* | 470 |
| *Токио & Иокогама* | 375 |

Какое количество страниц (в тысячах) будет найдено по запросу

*Токио & Иокогама & Осака*?

Считается, что все запросы выполнялись практически одновременно, так что набор страниц, содержащих все искомые слова, не изменялся за время выполнения запросов.

Ответ: _____.

**18** Элементами множеств A, P, Q являются натуральные числа, причём P = {1, 3, 5, 7, 9, 11, 13, 15, 17, 19, 21}, Q = {3, 6, 9, 12, 15, 18, 21, 24, 27, 30}. Известно, что выражение

$$((x \in P) \to (x \in A)) \vee (\neg(x \in A) \to \neg(x \in Q))$$

истинно (т. е. принимает значение 1) при любом значении переменной *x*. Определите наименьшее возможное значение суммы элементов множества A.

Ответ: _____.

© СтатГрад 2016−2017 уч. г. Публикация в Интернете или печатных изданиях без письменного согласия СтатГрад запрещена

**19** В программе используется фрагмент одномерного целочисленного массива A с индексами от 1 до 10. Значения элементов равны 6, 7, 3, 8, 4, 1, 2, 0, 9, 5 соответственно, т. е. A[1] = 6, A[2] = 7 и т. д.

Определите значение переменной *s* после выполнения следующего фрагмента этой программы *(записанного ниже на пяти языках программирования)*.

| **Бейсик** | **Паскаль** |
|---|---|
| `s = 0`<br>`n = 10`<br>`FOR i = 3 TO n`<br>`  s = s+A(i)-A(i-2)`<br>`NEXT i` | `S := 0;`<br>`n := 10;`<br>`for i:= 3 to n do begin`<br>`  s := s+A[i]-A[i-2];`<br>`end;` |
| **Си** | **Алгоритмический язык** |
| `s = 0;`<br>`n = 10;`<br>`for (i = 3; i <= n; i++)`<br>`  s = s+A[i]-A[i-2];` | `s := 0`<br>`n := 10`<br>`нц для i от 3 до n`<br>`  s:=s+A[i]-A[i-2]`<br>`кц` |
| **Python** | |
| `s = 0`<br>`n = 10`<br>`for i in range(3,n+1):`<br>`  s=s+A[i]-A[i-2]` | |

Ответ: _____.

© СтатГрад 2016−2017 уч. г. Публикация в Интернете или печатных изданиях без письменного согласия СтатГрад запрещена

**20** Ниже на пяти языках программирования записан алгоритм. Получив на вход число *x*, этот алгоритм печатает два числа: *a* и *b*. Укажите наименьшее из таких чисел *x*, при вводе которого алгоритм печатает сначала 3, а потом 14.

**Бейсик**

```
DIM X, A, B AS INTEGER
INPUT X
A = 0: B = 0
WHILE X > 0
  A = A + 1
  IF X MOD 2 = 0 THEN
    B = B + X MOD 10
  END IF
  X = X \ 10
WEND
PRINT A
PRINT B
```

**Паскаль**

```
program B20;
var x, a, b: integer;
begin
  readln(x);
  a := 0; b := 0;
  while x > 0 do
  begin
    a := a + 1;
    if x mod 2 = 0 then
      b := b + x mod 10;
    x := x div 10;
  end;
  writeln(a); write(b);
end.
```

**Си**

```
#include <stdio.h>
int main()
{
  int x, a, b;
  scanf("%d", &x);
  a = 0; b = 0;
  while (x > 0) {
    a = a+1;
    if (x%2 == 0) {
      b = b+x%10;
    }
    x = x / 10;
  }
  printf("%d\n%d", a, b);
  return 0;
}
```

**Алгоритмический язык**

```
алг
нач
  цел x, a, b
  ввод x
  a := 0; b := 0
  нц пока x > 0
    a := a+1
    если mod(x,2)=0 то
      b := b + mod(x,10)
    все
    x := div(x,10)
  кц
  вывод a, нс, b
кон
```

**Python**

```
x = int(input())
a=0; b=0
while x>0:
    a=a+1
    if (x%2==0):
        b += x%10
    x = x//10
print(a, b)
```

Ответ: _____.

© СтатГрад 2016−2017 уч. г. Публикация в Интернете или печатных изданиях без письменного согласия СтатГрад запрещена

**21** Напишите в ответе наименьшее значение входной переменной *k*, при котором программа выдаёт ответ 10. Для Вашего удобства программа приведена на пяти языках программирования.

**Бейсик**

```
DIM K, I AS LONG
INPUT K
I = 1
WHILE F(I) < G(I)+K
  I = I + 1
WEND
PRINT I

FUNCTION F(N)
  F = (N+1)*(N+1)
END FUNCTION

FUNCTION G(N)
  G = N * N
END FUNCTION
```

**Python**

```
def f(n):
    return (n+1)*(n+1)

def g(n):
    return n*n

k = int(input())
i = 1
while f(i) < g(i)+k:
    i += 1
print(i)
```

**Алгоритмический язык**

```
алг
нач
  цел i, k
  ввод k
  i := 1
  нц пока f(i) < g(i)+k
    i := i + 1
  кц
  вывод i
кон

алг цел f(цел n)
нач
  знач := (n+1)*(n+1)
кон

алг цел g(цел n)
нач
  знач := n * n
кон
```

**Паскаль**

```
var
  k, i : longint;

function f(n: longint): longint;
begin
  f := (n+1)*(n+1);
end;

function g(n: longint): longint;
begin
  g := n*n;
end;

begin
  readln(k);
  i := 1;
  while f(i) < g(i)+k do
    i := i+1;
  writeln(i)
end.
```

© СтатГрад 2016−2017 уч. г. Публикация в Интернете или печатных изданиях без письменного согласия СтатГрад запрещена

**Си**

```
#include <stdio.h>
long f(long n) {
  return (n+1)*(n+1);
}

long g(long n) {
  return n*n;
}

int main()
{
  long k, i;
  scanf("%ld", &k);
  i = 1;
  while (f(i)<g(i)+k)
    i++;
  printf("%ld", i);
  return 0;
}
```

Ответ: _____.

**22** Исполнитель НечетМ преобразует число на экране.
У исполнителя НечетМ две команды, которым присвоены номера:

1. **прибавь 1**
2. **сделай нечётное**

Первая из этих команд увеличивает число $x$ на экране на 1, вторая переводит число $x$ в число $2x+1$. Например, вторая команда переводит число 10 в число 21.
Программа для исполнителя НечетМ – это последовательность команд.
Сколько существует таких программ, которые **число 1** преобразуют в **число 27**, причём траектория вычислений не содержит **число 26**?
Траектория вычислений программы – это последовательность результатов выполнения всех команд программы. Например, для программы **121** при исходном числе 7 траектория будет состоять из чисел 8, 17, 18.

Ответ: _____.

© СтатГрад 2016−2017 уч. г. Публикация в Интернете или печатных изданиях без письменного согласия СтатГрад запрещена

**23** Сколько существует различных наборов значений логических переменных $x_1, x_2, \ldots x_5, y_1, y_2, \ldots y_5$, которые удовлетворяют всем перечисленным ниже условиям?

$(\neg (x_1 \equiv x_2) \vee \neg (y_1 \equiv y_2)) = 1$
$(\neg (x_2 \equiv x_3) \vee \neg (y_2 \equiv y_3)) = 1$
$(\neg (x_3 \equiv x_4) \vee \neg (y_3 \equiv y_4)) = 1$
$(\neg (x_4 \equiv x_5) \vee \neg (y_4 \equiv y_5)) = 1$
$x_5 \equiv y_5 = 1$

В ответе **<u>не нужно</u>** перечислять все различные наборы значений переменных $x_1, x_2, \ldots x_5, y_1, y_2, \ldots y_5$, при которых выполнена данная система равенств. В качестве ответа Вам нужно указать количество таких наборов.

Ответ: _____.

## Часть 2

***Для записи ответов на задания этой части (24–27) используйте отдельный лист. Запишите сначала номер задания (24, 25 и т. д.), а затем полное решение. Ответы записывайте чётко и разборчиво.***

**24** Дано натуральное число $A$. Требуется вывести такое максимально возможное натуральное число $K$, при котором сумма

$$1 + (1 + 2) + (1 + 2 + 3) + \ldots + (1 + 2 + \ldots + K)$$

не превышает $A$.
Для решения этой задачи ученик написал программу, но, к сожалению, его программа – неправильная.
Ниже эта программа для Вашего удобства приведена на пяти языках программирования.

| **Бейсик** | **Python** |
|---|---|
| `DIM A,S,P,K AS INTEGER`<br>`INPUT A`<br>`S = 0`<br>`P = 0`<br>`K = 1`<br>`WHILE S <= A`<br>`  K = K + 1`<br>`  P = P + K`<br>`  S = S + P`<br>`WEND`<br>`PRINT K`<br>`END` | `a = int(input())`<br>`s = 0`<br>`p = 0`<br>`k = 1`<br>`while s <= a:`<br>`  k = k + 1`<br>`  p = p + k`<br>`  s = s + p`<br>`print(k)` |

© СтатГрад 2016−2017 уч. г. Публикация в Интернете или печатных изданиях без письменного согласия СтатГрад запрещена

**Алгоритмический язык**

```
алг
нач
  цел a, s, p, k
  ввод a
  s := 0
  p := 0
  k := 1
  нц пока s <= a
    k := k+1
    p := p+k
    s := s+p
  кц
  вывод k
кон
```

**Паскаль**

```
var a, s, p, k: integer;
begin
  read(a);
  s := 0;
  p := 0;
  k := 1;
  while s <= a do begin
    k := k+1;
    p := p+k;
    s := s+p;
  end;
  writeln(k)
end.
```

**Си**

```
#include <stdio.h>
int main(){
    int a, s, p, k;
    scanf("%d", &a);
    s = 0;
    p = 0;
    k = 1;
    while (s <= a) {
        k = k+1;
        p = p+k;
        s = s+p;
    }
    printf("%d", k);
    return 0;
}
```

Последовательно выполните следующее.

1. Напишите, что выведет эта программа при вводе числа 17.
2. Перечислите **все** значения *A*, при вводе которых программа выведет ответ 3.
3. Найдите в программе все ошибки (их может быть одна или несколько). Для каждой ошибки выпишите строку, в которой она допущена, и приведите эту же строку в исправленном виде.

Достаточно указать ошибки и способ их исправления для одного языка программирования.

Обратите внимание: Вам нужно исправить приведённую программу, а не написать свою. Вы можете только заменять ошибочные строки, но не можете удалять строки или добавлять новые. Заменять следует только ошибочные строки: за исправления, внесённые в строки, не содержащие ошибок, баллы будут снижаться.

© СтатГрад 2016−2017 уч. г. Публикация в Интернете или печатных изданиях без письменного согласия СтатГрад запрещена

**25** Дан массив, содержащий 2017 положительных целых чисел, не превышающих 1000. Необходимо найти и вывести максимальный из тех элементов этого массива, восьмеричная запись которых содержит не менее четырёх цифр и оканчивается цифрой 4. Если таких чисел в массиве нет, ответ считается равным нулю.

Исходные данные объявлены так, как показано ниже. Запрещается использовать переменные, не описанные ниже, но разрешается не использовать часть из описанных.

**Бейсик**

```
CONST N=2017
DIM A(N) AS INTEGER
DIM I, M, K AS INTEGER
FOR I = 1 TO N
    INPUT A(I)
NEXT I
…
END
```

**Python**

```
# допускается также использо-
# вание целочисленных
# переменных m, k
a = []
N = 2017
for i in range(0, N):
    a.append(int(input()))
…
```

**Алгоритмический язык**

```
алг
нач
    цел N=2017
    целтаб a[1:N]
    цел i, m, k
    нц для i от 1 до N
        ввод a[i]
    кц
    …
кон
```

**Паскаль**

```
const
    N=2017;
var
    a: array [1..N] of integer;
    i, m, k: integer;
begin
    for i:=1 to N do
        readln(a[i]);
    …
end.
```

**Си**

```
#include <stdio.h>
#define N 2017
int main(){
    int a[N];
    int i, m, k;
    for (i=0; i<N; i++)
        scanf("%d", &a[i]);
    …
    return 0;
}
```

В качестве ответа Вам необходимо привести фрагмент программы, который должен находиться на месте многоточия. Вы можете записать решение также на другом языке программирования (укажите название и версию языка программирования, например, Free Pascal 2.6) В этом случае Вы должны

© СтатГрад 2016−2017 уч. г. Публикация в Интернете или печатных изданиях без письменного согласия СтатГрад запрещена

использовать те же самые исходные данные и переменные, какие были предложены в условии.

**26** Два игрока, Петя и Ваня, играют в следующую игру. Перед игроками лежит куча камней. Игроки ходят по очереди, первый ход делает Петя. За один ход игрок может добавить в кучу **один** или **два** камня или увеличить количество камней в куче в **три** раза. Например, имея кучу из 15 камней, за один ход можно получить кучу из 16, 17 или 45 камней. У каждого игрока, чтобы делать ходы, есть неограниченное количество камней.
Игра завершается в тот момент, когда количество камней в куче становится не менее 74. Победителем считается игрок, сделавший последний ход, то есть первым получивший кучу, в которой будет 74 или больше камней.
В начальный момент в куче было *S* камней, $1 \le S \le 73$.

Будем говорить, что игрок имеет *выигрышную стратегию*, если он может выиграть при любых ходах противника. Описать стратегию игрока – значит описать, какой ход он должен сделать в любой ситуации, которая ему может встретиться при различной игре противника.

Выполните следующие задания. Во всех случаях обосновывайте свой ответ.

1. а) При каких значениях числа *S* Петя может выиграть в один ход? Укажите все такие значения.

   б) Укажите такое значение *S*, при котором Петя не может выиграть за один ход, но при любом ходе Пети Ваня может выиграть своим первым ходом. Опишите выигрышную стратегию Вани.
2. Укажите три таких значения *S*, при которых у Пети есть выигрышная стратегия, причём
   – Петя не может выиграть за один ход, но
   – Петя может выиграть своим вторым ходом, независимо от того, как будет ходить Ваня.
   Для каждого из указанных значений *S* опишите выигрышную стратегию Пети.
3. Укажите значение *S*, при котором у Вани есть выигрышная стратегия, позволяющая ему выиграть первым или вторым ходом при любой игре Пети, однако у Вани нет стратегии, которая позволит ему гарантированно выиграть 1-м ходом.

Для указанного значения *S* опишите выигрышную стратегию Вани. Постройте дерево всех партий, возможных при этой выигрышной стратегии Вани (в виде рисунка или таблицы). На рёбрах дерева указывайте, кто делает ход, в узлах – количество камней в позиции.

© СтатГрад 2016−2017 уч. г. Публикация в Интернете или печатных изданиях без письменного согласия СтатГрад запрещена

**27** Дан набор из $N$ неотрицательных целых чисел, меньших 1000. Для каждого числа вычисляется сумма цифр его десятичной записи. Необходимо определить, какая сумма цифр чаще всего встречается у чисел этого набора. Если таких сумм несколько, нужно вывести наименьшую из них.

Напишите эффективную по времени и по памяти программу для решения этой задачи.

Программа считается эффективной по времени, если при увеличении количества исходных чисел $N$ в $k$ раз время работы программы увеличивается не более чем в $k$ раз.

Программа считается эффективной по памяти, если память, необходимая для хранения всех переменных программы, не превышает одного килобайта и не увеличивается с ростом $N$.

Максимальная оценка за правильную (не содержащую синтаксических ошибок и дающую правильный ответ при любых допустимых входных данных) программу, эффективную по времени и по памяти, – 4 балла.

Максимальная оценка за правильную программу, эффективную только по времени или только по памяти, – 3 балла.

Максимальная оценка за правильную программу, не удовлетворяющую требованиям эффективности, – 2 балла.

Вы можете сдать **одну** или **две** программы решения задачи. Если Вы сдадите две программы, каждая из них будет оцениваться независимо от другой, итоговой станет **бóльшая** из двух оценок.

Перед текстом программы кратко опишите алгоритм решения. Укажите использованный язык программирования и его версию.

**Описание входных и выходных данных**

В первой строке входных данных задаётся количество чисел $N$ ($1 \le N \le 10\,000$). В каждой из последующих $N$ строк записано одно неотрицательное число, меньшее 1000.

*Пример входных данных:*

```
5
4
15
24
18
31
```

*Пример выходных данных для приведённого примера входных данных:*

```
4
```

У чисел заданного набора чаще всего – по 2 раза – встречаются суммы 4 и 6, в ответе выводится меньшая из них.

© СтатГрад 2016–2017 уч. г. Публикация в Интернете или печатных изданиях без письменного согласия СтатГрад запрещена

**Тренировочная работа по ИНФОРМАТИКЕ**
**11 класс**
18 января 2017 года
Вариант ИН10304

Выполнена: ФИО_____ класс _____

## Инструкция по выполнению работы

Работа состоит из двух частей, включающих в себя 27 заданий. Часть 1 содержит 23 задания с кратким ответом. Часть 2 содержит 4 задания с развёрнутым ответом.

На выполнение работы отводится 3 часа 55 минут (235 минут).

Ответы к заданиям 1–23 записываются в виде числа, последовательности букв или цифр.

Для выполнения заданий 24–27 Вам необходимо написать развёрнутый ответ в произвольной форме.

При выполнении заданий можно пользоваться черновиком. Записи в черновике не учитываются при оценивании работы.

Баллы, полученные Вами за выполненные задания, суммируются. Постарайтесь выполнить как можно больше заданий и набрать наибольшее количество баллов.

***Желаем успеха!***

© СтатГрад 2016−2017 уч. г. Публикация в Интернете или печатных изданиях без письменного согласия СтатГрад запрещена

В заданиях используются следующие соглашения.

1. Обозначения для логических связок (операций):
a) *отрицание* (инверсия, логическое НЕ) обозначается ¬ (например, ¬A);
b) *конъюнкция* (логическое умножение, логическое И) обозначается ∧ (например, A ∧ B) либо & (например, A & B);
c) *дизъюнкция* (логическое сложение, логическое ИЛИ) обозначается ∨ (например, A ∨ B) либо | (например, A | B);
d) *следование* (импликация) обозначается → (например, A → B);
e) *тождество* обозначается ≡ (например, A ≡ B); выражение A ≡ B истинно тогда и только тогда, когда значения A и B совпадают (либо они оба истинны, либо они оба ложны);
f) символ 1 используется для обозначения истины (истинного высказывания); символ 0 – для обозначения лжи (ложного высказывания).

2. Два логических выражения, содержащие переменные, называются *равносильными* (эквивалентными), если значения этих выражений совпадают при любых значениях переменных. Так, выражения A → B и (¬A) ∨ B равносильны, а A ∨ B и A ∧ B неравносильны (значения выражений разные, например, при A = 1, B = 0).

3. Приоритеты логических операций: инверсия (отрицание), конъюнкция (логическое умножение), дизъюнкция (логическое сложение), импликация (следование), тождество. Таким образом, ¬A ∧ B ∨ C ∧ D означает то же, что и ((¬A) ∧ B) ∨ (C ∧ D).
Возможна запись A ∧ B ∧ C вместо (A ∧ B) ∧ C. То же относится и к дизъюнкции: возможна запись A ∨ B ∨ C вместо (A ∨ B) ∨ C.

4. Обозначения Мбайт и Кбайт используются в традиционном для информатики смысле – как обозначения единиц измерения, соотношение которых с единицей «байт» выражается степенью двойки.

© СтатГрад 2016−2017 уч. г. Публикация в Интернете или печатных изданиях без письменного согласия СтатГрад запрещена

## Часть 1

***Ответами к заданиям 1–23 являются число, последовательность букв или цифр. Впишите ответы в указанном месте <u>без пробелов, запятых и других дополнительных символов</u>.***

**1** Сколько существует натуральных чисел $x$, для которых выполнено неравенство $11001000_2 \le x \le CF_{16}$?
В ответе укажите только количество чисел, сами числа писать не нужно.

Ответ: _____.

**2** Логическая функция $F$ задаётся выражением $(x \to y) \wedge (y \to z)$.
На рисунке приведён фрагмент таблицы истинности функции $F$.
Определите, какому столбцу таблицы истинности функции $F$ соответствует каждая из переменных $x$, $y$, $z$.

| Переменная 1 | Переменная 2 | Переменная 3 | Функция |
|---|---|---|---|
| ??? | ??? | ??? | F |
| 1 | 1 | 0 | 1 |
| 0 | 1 | 0 | 1 |

В ответе напишите буквы $x$, $y$, $z$ в том порядке, в котором идут соответствующие им столбцы (сначала буква, соответствующая первому столбцу, затем – буква, соответствующая второму столбцу, и т. д.). Буквы в ответе пишите подряд, никаких разделителей между буквами ставить не нужно.
*Пример.* Пусть задано выражение $x \to y$, зависящее от двух переменных – $x$ и $y$, и таблица истинности:

| Переменная 1 | Переменная 2 | Функция |
|---|---|---|
| ??? | ??? | *F* |
| 0 | 0 | 1 |
| 0 | 1 | 0 |
| 1 | 0 | 1 |
| 1 | 1 | 1 |

Тогда первому столбцу соответствует переменная $y$, а второму столбцу – переменная $x$. В ответе нужно написать: $yx$.

Ответ: _____.

© СтатГрад 2016−2017 уч. г. Публикация в Интернете или печатных изданиях без письменного согласия СтатГрад запрещена

**3**

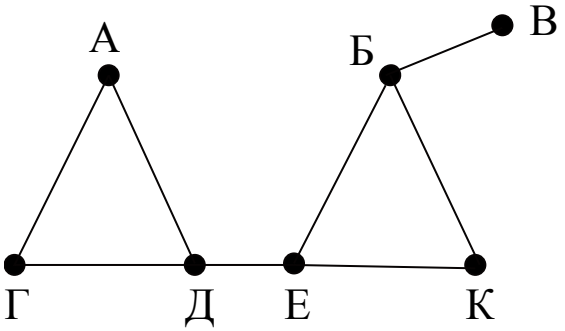

На рисунке схема дорог Н-ского района изображена в виде графа, в таблице содержатся сведения о длине этих дорог в километрах.

| | П1 | П2 | П3 | П4 | П5 | П6 | П7 |
|---|---|---|---|---|---|---|---|
| **П1** | | 10 | | | | | 12 |
| **П2** | 10 | | | | | | 8 |
| **П3** | | | | | 11 | 15 | |
| **П4** | | | | | | 5 | |
| **П5** | | | 11 | | | 13 | 6 |
| **П6** | | | 15 | 5 | 13 | | |
| **П7** | 12 | 8 | | | 6 | | |

Так как таблицу и схему рисовали независимо друг от друга, то нумерация населённых пунктов в таблице никак не связана с буквенными обозначениями на графе. Определите длину дороги из пункта Е в пункт К. В ответе запишите целое число.
ВНИМАНИЕ! Длины отрезков на схеме не отражают длины дорог.

Ответ: _____.

© СтатГрад 2016−2017 уч. г. Публикация в Интернете или печатных изданиях без письменного согласия СтатГрад запрещена

**4** Ниже представлены две таблицы из базы данных. Каждая строка таблицы 2 содержит информацию о ребёнке и об одном из его родителей. Информация представлена значением поля ID в соответствующей строке таблицы 1. Укажите в ответе идентификационный номер (ID) тёти Чивадзе Т.И.
*Пояснение:* тётей считается сестра отца или матери.

**Таблица 1**

| ID | Фамилия_И.О. | Пол |
|---|---|---|
| 113 | Симонян П.А. | М |
| 1209 | Чивадзе И.А. | М |
| 1474 | Чивадзе А.К. | М |
| 1841 | Симонян А.П | М |
| 3114 | Чивадзе П.И. | М |
| 4299 | Блок А.А | Ж |
| 5113 | Черных А.А. | М |
| 7115 | Билич Н.А. | Ж |
| 7259 | Чивадзе Т.Х. | Ж |
| 8127 | Билич В.А. | Ж |
| 8202 | Чивадзе Е.А. | Ж |
| 8301 | Гриб С.А. | Ж |
| 9567 | Черных Л.П. | Ж |
| 9823 | Чивадзе Т.И. | Ж |
| … | … | … |

**Таблица 2**

| ID_Родителя | ID_Ребёнка |
|---|---|
| 8202 | 113 |
| 1841 | 113 |
| 1474 | 1209 |
| 9567 | 1209 |
| 1209 | 3114 |
| 7259 | 3114 |
| 8202 | 8127 |
| 1841 | 8127 |
| 1474 | 8202 |
| 9567 | 8202 |
| 8202 | 8301 |
| 1841 | 8301 |
| 1209 | 9823 |
| 7259 | 9823 |
| … | … |

Ответ: _____.

**5** По каналу связи с помощью равномерного двоичного кода передаются сообщения, содержащие только 4 буквы: К, Л, М, Н; для кодировки букв используются кодовые слова длины 5. При этом для набора кодовых слов выполнено такое свойство:
*любые два слова из набора отличаются не менее чем в трёх позициях*.
Это свойство важно для расшифровки сообщений при наличии помех.
Для кодирования букв К, Л, М используются 5-битовые кодовые слова:
К: `11100`, Л: `01111`, М: `00001`.
5-битовый код для буквы Н начинается с 1 и заканчивается 0. Определите кодовое слово для буквы Н.

Ответ: _____.

© СтатГрад 2016−2017 уч. г. Публикация в Интернете или печатных изданиях без письменного согласия СтатГрад запрещена

**6** У исполнителя Калькулятор1 две команды, которым присвоены номера:

**1. прибавь 1**

**2. умножь на 5**

Выполняя первую из них, Калькулятор1 прибавляет к числу на экране 1, а выполняя вторую, умножает это число на 5.

Программа для этого исполнителя – это последовательность номеров команд.

Например, программа 121 задаёт такую последовательность команд:

**прибавь 1**

**умножь на 5**

**прибавь 1**

Эта программа преобразует, например, число 7 в число 41.

Запишите в ответе программу, которая содержит не более шести команд и переводит **число 3** в **число 506**.

Ответ: _____.

**7** В ячейки диапазона C2:F6 электронной таблицы записаны числа, как показано на рисунке.

| | A | B | C | D | E | F |
|---|---|---|---|---|---|---|
| **1** | | | | | | |
| **2** | | | 1 | 10 | 100 | 1000 |
| **3** | | | 2 | 20 | 200 | 2000 |
| **4** | | | 3 | 30 | 300 | 3000 |
| **5** | | | 4 | 40 | 400 | 4000 |
| **6** | | | 5 | 50 | 500 | 5000 |

В ячейке B2 записали формулу =D$4 + $F3. После этого ячейку B2 скопировали в ячейку A3. Какое число будет показано в ячейке A3?

*Примечание:* знак $ используется для обозначения абсолютной адресации.

Ответ: _____.

© СтатГрад 2016−2017 уч. г. Публикация в Интернете или печатных изданиях без письменного согласия СтатГрад запрещена

**8** Запишите число, которое будет напечатано в результате выполнения следующей программы. Для Вашего удобства программа представлена на пяти языках программирования.

**Бейсик**

```
DIM S, N AS INTEGER
S = 0
N = 0
WHILE S*S < 101
  S = S + 1
  N = N + 2
WEND
PRINT N
```

**Python**

```
s = 0
n = 0
while s*s < 101:
    s = s + 1
    n = n + 2
print(n)
```

**Алгоритмический язык**

```
алг
нач
  цел s, n
  n := 0
  s := 0
  нц пока s*s < 101
    s := s + 1
    n := n + 2
  кц
  вывод n
кон
```

**Паскаль**

```
var s, n: integer;
begin
  s := 0;
  n := 0;
  while s*s < 101 do
  begin
    s := s + 1;
    n := n + 2
  end;
  writeln(n)
end.
```

**Си**

```
#include <stdio.h>
int main()
{
   int s = 0, n = 0;
   while (s*s < 101) {
      s = s + 1;
      n = n + 2;
   }
   printf("%d\n", n);
   return 0;
}
```

Ответ: _____.

© СтатГрад 2016−2017 уч. г. Публикация в Интернете или печатных изданиях без письменного согласия СтатГрад запрещена

**9** Производится четырёхканальная (квадро) звукозапись с частотой дискретизации 32 кГц и 64-битным разрешением. Запись длится 3 минуты, её результаты записываются в файл, сжатие данных не производится. Определите приблизительно размер полученного файла (в Мбайт). В качестве ответа укажите ближайшее к размеру файла целое число, кратное 10.

Ответ: _____.

**10** Ольга составляет таблицу кодовых слов для передачи сообщений, каждому сообщению соответствует своё кодовое слово. В качестве кодовых слов Ольга использует 4-буквенные слова, в которых есть только буквы A, B, C, D, X, Y. При этом первая буква кодового слова – это буква X или Y, а далее в кодовом слове буквы X и Y не встречаются. Сколько различных кодовых слов может использовать Ольга?

Ответ: _____.

**11** Ниже на пяти языках программирования записаны две рекурсивные функции: *F* и *G*.

| **Бейсик** | **Паскаль** |
|---|---|
| `FUNCTION F(n)`<br>`  IF n > 2 THEN`<br>`  F = F(n - 1) +G(n-2)`<br>`  ELSE`<br>`  F = 2`<br>`  END IF`<br>`END FUNCTION`<br><br>`FUNCTION G(n)`<br>`  IF n > 2 THEN`<br>`  G = G(n - 1) + F(n-2)`<br>`  ELSE`<br>`  G = 2`<br>`  END IF`<br>`END FUNCTION` | `function F(n: integer): integer;`<br>`begin`<br>`  if n > 2 then`<br>`  F := F(n - 1) + G(n - 2)`<br>`  else`<br>`  F := 2;`<br>`end;`<br><br>`function G(n: integer): integer;`<br>`begin`<br>`  if n > 2 then`<br>`  G := G(n - 1) + F(n - 2)`<br>`  else`<br>`  G := 2;`<br>`end;` |

© СтатГрад 2016−2017 уч. г. Публикация в Интернете или печатных изданиях без письменного согласия СтатГрад запрещена

<table>
<tr><th>Си</th><th>Алгоритмический язык</th></tr>
<tr><td>

```
int F(int n)
{
  if (n > 2)
    return F(n-1) + G(n-2);
  else return 2;
}

int G(int n)
{
  if (n > 2)
    return G(n-1) + F(n-2);
  else return 2;
}
```

</td><td>

```
алг цел F(цел n)
нач
  если n > 2
    то
      знач := F(n - 1)+G(n - 2)
    иначе
      знач := 2
  все
кон

алг цел G(цел n)
нач
  если n > 2
    то
      знач := G(n - 1)+F(n - 2)
    иначе
      знач := 2
  все
кон
```

</td></tr>
<tr><th>Python</th><th></th></tr>
<tr><td>

```
def F(n):
    if n > 2:
       return F(n-1)+ G(n-2)
    else: return 2

def G(n):
    if n > 2:
       return G(n-1)+ F(n-2)
    else: return 2
```

</td><td></td></tr>
</table>

Чему будет равно значение, вычисленное при выполнении вызова $G(6)$?

Ответ: _____.

© СтатГрад 2016−2017 уч. г. Публикация в Интернете или печатных изданиях без письменного согласия СтатГрад запрещена

**12** В терминологии сетей TCP/IP маской сети называется двоичное число, определяющее, какая часть IP-адреса узла сети относится к адресу сети, а какая – к адресу самого узла в этой сети. Обычно маска записывается по тем же правилам, что и IP-адрес. Адрес сети получается в результате применения поразрядной конъюнкции к заданному IP-адресу узла и маске.
По заданным IP-адресу узла и маске определите адрес сети.
IP-адрес узла: 135.12.172.217
Маска: 255.255.248.0
При записи ответа выберите из приведённых в таблице чисел четыре элемента IP-адреса и запишите в нужном порядке соответствующие им буквы без использования точек.

| ***A*** | ***B*** | ***C*** | ***D*** | ***E*** | ***F*** | ***G*** | ***H*** |
|---|---|---|---|---|---|---|---|
| 0 | 12 | 16 | 132 | 135 | 160 | 168 | 170 |

*Пример. Пусть искомый IP-адрес 191.153.128.0, и дана таблица*

| ***A*** | ***B*** | ***C*** | ***D*** | ***E*** | ***F*** | ***G*** | ***H*** |
|---|---|---|---|---|---|---|---|
| 255 | 167 | 128 | 0 | 153 | 8 | 191 | 192 |

*В этом случае правильный ответ будет записан в виде: GECD.*

Ответ: _____.

**13** При регистрации в компьютерной системе каждому пользователю выдаётся пароль, состоящий из 40 символов и содержащий цифры и прописные символы латинского алфавита (всего 36 возможных символов). В базе данных для хранения сведений о каждом пользователе отведено одинаковое минимально возможное целое число байт. При этом используют посимвольное кодирование паролей, все символы кодируют одинаковым минимально возможным количеством бит. Кроме собственно пароля, для каждого пользователя в системе хранятся дополнительные сведения, для чего выделено целое число байт, одно и то же для всех пользователей.
Для хранения сведений о 20 пользователях потребовалось 800 байт. Сколько байт выделено для хранения дополнительных сведений об одном пользователе? В ответе запишите только целое число – количество байт.

Ответ: _____.

© СтатГрад 2016−2017 уч. г. Публикация в Интернете или печатных изданиях без письменного согласия СтатГрад запрещена

**14** Исполнитель РОБОТ умеет перемещаться по прямоугольному лабиринту, начерченному на плоскости, разбитой на клетки. Между соседними по сторонам клетками может стоять стена.

Система команд исполнителя РОБОТ содержит восемь команд. Четыре команды – это команды-приказы:

| | | | |
|---|---|---|---|
| **вверх** | **вниз** | **влево** | **вправо** |

При выполнении любой из этих команд РОБОТ перемещается на одну клетку соответственно: вверх ↑, вниз ↓, влево ←, вправо →.

Четыре команды проверяют истинность условия отсутствия стены у каждой стороны той клетки, где находится РОБОТ:

| | | | |
|---|---|---|---|
| **сверху свободно** | **снизу свободно** | **слева свободно** | **справа свободно** |

Цикл
ПОКА *условие*
  *последовательность команд*
КОНЕЦ ПОКА
выполняется, пока условие истинно.

В конструкции
ЕСЛИ *условие*
  ТО *команда1*
  ИНАЧЕ *команда2*
КОНЕЦ ЕСЛИ
выполняется *команда1* (если условие истинно) или *команда2* (если условие ложно).

В конструкциях ПОКА и ЕСЛИ условие может содержать команды проверки, а также слова И, ИЛИ, НЕ, обозначающие логические операции.

Если РОБОТ начнёт движение в сторону находящейся рядом с ним стены, то он разрушится и программа прервётся.

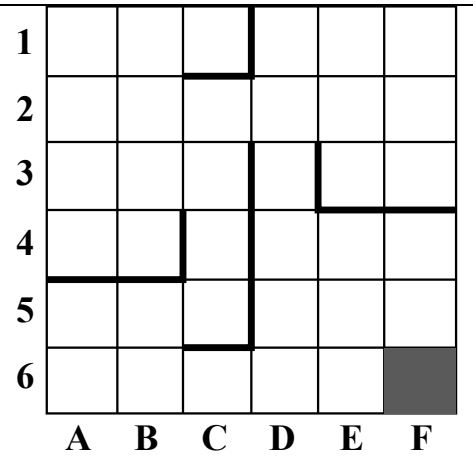

Сколько клеток лабиринта соответствуют требованию, что, начав движение в этой клетке и выполнив предложенную программу, РОБОТ уцелеет и остановится в закрашенной клетке (клетка F6)?

```
НАЧАЛО
  ПОКА снизу свободно
ИЛИ
        справа свободно
    ЕСЛИ снизу свободно
      ТО вниз
      ИНАЧЕ вправо
    КОНЕЦ ЕСЛИ
  КОНЕЦ ПОКА
КОНЕЦ
```

Ответ: _____.

© СтатГрад 2016−2017 уч. г. Публикация в Интернете или печатных изданиях без письменного согласия СтатГрад запрещена

**15**

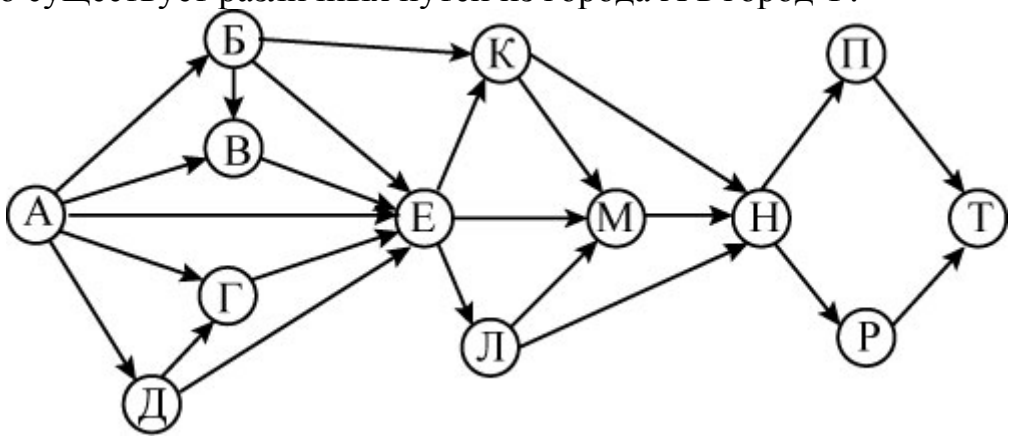

На рисунке – схема дорог, связывающих города А, Б, В, Г, Д, Е, К, Л, М, Н, П, Р, Т. По каждой дороге можно двигаться только в одном направлении, указанном стрелкой.
Сколько существует различных путей из города А в город Т?

Ответ: _____.

**16** Решите уравнение:

$$101_{N+1} = 101_N + 11_{16}.$$

Ответ: _____.

**17** В языке запросов поискового сервера для обозначения логической операции «ИЛИ» используется символ «|», а для обозначения логической операции «И» – символ «&».
В таблице приведены запросы и количество найденных по ним страниц некоторого сегмента сети Интернет.

| **Запрос** | **Найдено страниц (в тысячах)** |
|---|---|
| *Токио & Осака* | 280 |
| *Токио & (Иокогама \| Осака)* | 470 |
| *Токио & Иокогама* | 377 |

Какое количество страниц (в тысячах) будет найдено по запросу

*Токио & Иокогама & Осака*?

Считается, что все запросы выполнялись практически одновременно, так что набор страниц, содержащих все искомые слова, не изменялся за время выполнения запросов.

Ответ: _____.

© СтатГрад 2016−2017 уч. г. Публикация в Интернете или печатных изданиях без письменного согласия СтатГрад запрещена

**18** Элементами множеств A, P, Q являются натуральные числа, причём P = {2, 4, 6, 8, 10, 12, 14, 16, 18, 20}, Q = {3, 6, 9, 12, 15, 18, 21, 24, 27, 30}. Известно, что выражение

$$((x \in P) \to (x \in A)) \vee (\neg(x \in A) \to \neg(x \in Q))$$

истинно (т. е. принимает значение 1) при любом значении переменной *x*. Определите наименьшее возможное значение суммы элементов множества A.

Ответ: _____.

**19** В программе используется фрагмент одномерного целочисленного массив A с индексами от 1 до 10. Значения элементов равны 3, 14, 15, 92, 6, 2, 7, 18, 28, 17 соответственно, т. е. A[1] = 3, A[2] = 14 и т. д.

Определите значение переменной *s* после выполнения следующего фрагмента этой программы *(записанного ниже на пяти языках программирования)*.

| **Бейсик** | **Паскаль** |
|---|---|
| `s = 0`<br>`n = 10`<br>`FOR i = 3 TO n`<br>`  s = s+A(i)-A(i-2)`<br>`NEXT i` | `S := 0;`<br>`n := 10;`<br>`for i:= 3 to n do begin`<br>`  s := s+A[i]-A[i-2];`<br>`end;` |
| **Си** | **Алгоритмический язык** |
| `s = 0;`<br>`n = 10;`<br>`for (i = 3; i <= n; i++)`<br>`  s = s+A[i]-A[i-2];` | `s := 0`<br>`n := 10`<br>`нц для i от 3 до n`<br>`  s:=s+A[i]-A[i-2]`<br>`кц` |
| **Python** | |
| `s = 0`<br>`n = 10`<br>`for i in range(3,n+1):`<br>`  s=s+A[i]-A[i-2]` | |

Ответ: _____.

© СтатГрад 2016−2017 уч. г. Публикация в Интернете или печатных изданиях без письменного согласия СтатГрад запрещена

**20** Ниже на пяти языках программирования записан алгоритм. Получив на вход число *x*, этот алгоритм печатает два числа *a* и *b*. Укажите наименьшее из таких чисел *x*, при вводе которого алгоритм печатает сначала 3, а потом 16.

**Бейсик**

```
DIM X, A, B AS INTEGER
INPUT X
A = 0: B = 0
WHILE X > 0
  A = A + 1
  IF X MOD 2 = 0 THEN
    B = B + X MOD 10
  END IF
  X = X \ 10
WEND
PRINT A
PRINT B
```

**Паскаль**

```
program B20;
var x, a, b: integer;
begin
  readln(x);
  a := 0; b := 0;
  while x > 0 do
  begin
    a := a + 1;
    if x mod 2 = 0 then
      b := b + x mod 10;
    x := x div 10;
  end;
  writeln(a); write(b);
end.
```

**Си**

```
#include <stdio.h>
int main()
{
  int x, a, b;
  scanf("%d", &x);
  a = 0; b = 0;
  while (x > 0) {
    a = a+1;
    if (x%2 == 0) {
      b = b+x%10;
    }
    x = x / 10;
  }
  printf("%d\n%d", a, b);
  return 0;
}
```

**Алгоритмический язык**

```
алг
нач
  цел x, a, b
  ввод x
  a := 0; b := 0
  нц пока x > 0
    a := a+1
    если mod(x,2)=0 то
      b := b + mod(x,10)
    все
    x := div(x,10)
  кц
  вывод a, нс, b
кон
```

**Python**

```
x = int(input())
a=0; b=0
while x>0:
    a=a+1
    if (x%2==0):
        b += x%10
    x = x//10
print(a, b)
```

Ответ: _____.

© СтатГрад 2016−2017 уч. г. Публикация в Интернете или печатных изданиях без письменного согласия СтатГрад запрещена

**21** Напишите в ответе наименьшее значение входной переменной *k*, при котором программа выдаёт ответ 15. Для Вашего удобства программа приведена на пяти языках программирования.

**Бейсик**

```
DIM K, I AS LONG
INPUT K
I = 1
WHILE F(I) < G(I)+K
  I = I + 1
WEND
PRINT I

FUNCTION F(N)
  F = (N+1)*(N+1)
END FUNCTION

FUNCTION G(N)
  G = N * N
END FUNCTION
```

**Python**

```
def f(n):
    return (n+1)*(n+1)

def g(n):
    return n*n

k = int(input())
i = 1
while f(i) < g(i)+k:
    i += 1
print(i)
```

**Алгоритмический язык**

```
алг
нач
  цел i, k
  ввод k
  i := 1
  нц пока f(i) < g(i)+k
    i := i + 1
  кц
  вывод i
кон

алг цел f(цел n)
нач
  знач := (n+1)*(n+1)
кон

алг цел g(цел n)
нач
  знач := n * n
кон
```

**Паскаль**

```
var
  k, i : longint;

function f(n: longint): longint;
begin
  f := (n+1)*(n+1);
end;

function g(n: longint): longint;
begin
  g := n*n;
end;

begin
  readln(k);
  i := 1;
  while f(i) < g(i)+k do
    i := i+1;
  writeln(i)
end.
```

© СтатГрад 2016−2017 уч. г. Публикация в Интернете или печатных изданиях без письменного согласия СтатГрад запрещена

**Си**

```
#include <stdio.h>
long f(long n) {
  return (n+1)*(n+1);
}

long g(long n) {
  return n*n;
}

int main()
{
  long k, i;
  scanf("%ld", &k);
  i = 1;
  while (f(i)<g(i)+k)
    i++;
  printf("%ld", i);
  return 0;
}
```

Ответ: _____.

**22** Исполнитель НечетМ преобразует число на экране.
У исполнителя НечетМ две команды, которым присвоены номера:

1. **прибавь 1**
2. **сделай нечётное**

Первая из этих команд увеличивает число $x$ на экране на 1, вторая переводит число $x$ в число $2x+1$. Например, вторая команда переводит число 10 в число 21.
Программа для исполнителя НечетМ – это последовательность команд.
Сколько существует таких программ, которые **число 1** преобразуют в **число 25**, причём траектория вычислений не содержит **число 24**?
Траектория вычислений программы – это последовательность результатов выполнения всех команд программы. Например, для программы **121** при исходном числе 7 траектория будет состоять из чисел 8, 17, 18.

Ответ: _____.

© СтатГрад 2016−2017 уч. г. Публикация в Интернете или печатных изданиях без письменного согласия СтатГрад запрещена

**23** Сколько существует различных наборов значений логических переменных $x_1, x_2, \ldots x_5, y_1, y_2, \ldots y_5$, которые удовлетворяют всем перечисленным ниже условиям?

$(\neg (x_1 \equiv x_2) \vee \neg (y_1 \equiv y_2)) = 1$
$(\neg (x_2 \equiv x_3) \vee \neg (y_2 \equiv y_3)) = 1$
$(\neg (x_3 \equiv x_4) \vee \neg (y_3 \equiv y_4)) = 1$
$(\neg (x_4 \equiv x_5) \vee \neg (y_4 \equiv y_5)) = 1$
$x_5 \vee y_5 = 1$

В ответе **<u>не нужно</u>** перечислять все различные наборы значений переменных $x_1, x_2, \ldots x_5, y_1, y_2, \ldots y_5$, при которых выполнена данная система равенств. В качестве ответа Вам нужно указать количество таких наборов.

Ответ: _____.

## Часть 2

***Для записи ответов на задания этой части (24–27) используйте отдельный лист. Запишите сначала номер задания (24, 25 и т. д.), а затем полное решение. Ответы записывайте чётко и разборчиво.***

**24** Дано натуральное число $A$. Требуется вывести такое минимально возможное натуральное число $K$, при котором сумма $1 + (1 + 2) + (1 + 2 + 3) + \ldots + (1 + 2 + \ldots + K)$ окажется больше $A$.
Для решения этой задачи ученик написал программу, но, к сожалению, его программа неправильная.
Ниже эта программа для Вашего удобства приведена на пяти языках программирования.

| **Бейсик** | **Python** |
|---|---|
| `DIM A,S,P,K AS INTEGER`<br>`INPUT A`<br>`S = 0`<br>`P = 0`<br>`K = 1`<br>`WHILE S < A`<br>`  P = P + K`<br>`  S = S + P`<br>`  K = K + 1`<br>`WEND`<br>`PRINT K`<br>`END` | `a = int(input())`<br>`s = 0`<br>`p = 0`<br>`k = 1`<br>`while s < a:`<br>`    p = p + k`<br>`    s = s + p`<br>`    k = k + 1`<br>`print(k)` |

© СтатГрад 2016−2017 уч. г. Публикация в Интернете или печатных изданиях без письменного согласия СтатГрад запрещена

**Алгоритмический язык**

```
алг
нач
  цел a, s, p, k
  ввод a
  s := 0
  p := 0
  k := 1
  нц пока s < a
    p := p+k
    s := s+p
    k := k+1
  кц
  вывод k
кон
```

**Паскаль**

```
var a, s, p, k: integer;
begin
  read(a);
  s := 0;
  p := 0;
  k := 1;
  while s < a do begin
    p := p+k;
    s := s+p;
    k := k+1
  end;
  writeln(k)
end.
```

**Си**

```
#include <stdio.h>
int main(){
    int a, s, p, k;
    scanf("%d", &a);
    s = 0;
    p = 0;
    k = 1;
    while (s < a) {
        p = p+k;
        s = s+p;
        k = k+1;
    }
    printf("%d", k);
    return 0;
}
```

Последовательно выполните следующее.

1. Напишите, что выведет эта программа при вводе числа 17.
2. Приведите пример значения *A*, при вводе которого программа выведет верный ответ. Укажите этот ответ.
3. Найдите в программе все ошибки (их может быть одна или несколько). Для каждой ошибки выпишите строку, в которой она допущена, и приведите эту же строку в исправленном виде.

Достаточно указать ошибки и способ их исправления для одного языка программирования.

Обратите внимание: Вам нужно исправить приведённую программу, а не написать свою. Вы можете только заменять ошибочные строки, но не можете удалять строки или добавлять новые. Заменять следует только ошибочные строки: за исправления, внесённые в строки, не содержащие ошибок, баллы будут снижаться.

© СтатГрад 2016−2017 уч. г. Публикация в Интернете или печатных изданиях без письменного согласия СтатГрад запрещена

**25** Дан массив, содержащий 2017 положительных целых чисел, не превышающих 1000. Необходимо найти и вывести максимальный из тех элементов этого массива, шестнадцатеричная запись которых содержит не менее трёх цифр и оканчивается цифрой 3. Если таких чисел в массиве нет, ответ считается равным нулю.

Исходные данные объявлены так, как показано ниже. Запрещается использовать переменные, не описанные ниже, но разрешается не использовать часть из описанных.

**Бейсик**

```
CONST N=2017
DIM A(N) AS INTEGER
DIM I, M, K AS INTEGER
FOR I = 1 TO N
    INPUT A(I)
NEXT I
…
END
```

**Python**

```
# допускается также использо-
# вание целочисленных
# переменных m, k
a = []
N = 2017
for i in range(0, N):
    a.append(int(input()))
…
```

**Алгоритмический язык**

```
алг
нач
    цел N=2017
    целтаб a[1:N]
    цел i, m, k
    нц для i от 1 до N
        ввод a[i]
    кц
    …
кон
```

**Паскаль**

```
const
    N=2017;
var
    a: array [1..N] of integer;
    i, m, k: integer;
begin
    for i:=1 to N do
        readln(a[i]);
    …
end.
```

**Си**

```
#include <stdio.h>
#define N 2017
int main(){
    int a[N];
    int i, m, k;
    for (i=0; i<N; i++)
        scanf("%d", &a[i]);
    …
    return 0;
}
```

В качестве ответа Вам необходимо привести фрагмент программы, который должен находиться на месте многоточия. Вы можете записать решение также на другом языке программирования (укажите название и версию языка программирования, например, Free Pascal 2.6). В этом случае Вы должны

© СтатГрад 2016−2017 уч. г. Публикация в Интернете или печатных изданиях без письменного согласия СтатГрад запрещена

использовать те же самые исходные данные и переменные, какие были предложены в условии.

**26** Два игрока, Петя и Ваня, играют в следующую игру. Перед игроками лежит куча камней. Игроки ходят по очереди, первый ход делает Петя. За один ход игрок может добавить в кучу **один** или **два** камня или увеличить количество камней в куче в **три** раза. Например, имея кучу из 15 камней, за один ход можно получить кучу из 16, 17 или 45 камней. У каждого игрока, чтобы делать ходы, есть неограниченное количество камней.
Игра завершается в тот момент, когда количество камней в куче становится не менее 65. Победителем считается игрок, сделавший последний ход, то есть первым получивший кучу, в которой будет 65 или больше камней.
В начальный момент в куче было $S$ камней, $1 \le S \le 64$.

Будем говорить, что игрок имеет *выигрышную стратегию*, если он может выиграть при любых ходах противника. Описать стратегию игрока – значит описать, какой ход он должен сделать в любой ситуации, которая ему может встретиться при различной игре противника.

Выполните следующие задания. Во всех случаях обосновывайте свой ответ.

1. а) При каких значениях числа $S$ Петя может выиграть в один ход? Укажите все такие значения.

   б) Укажите такое значение $S$, при котором Петя не может выиграть за один ход, но при любом ходе Пети Ваня может выиграть своим первым ходом. Опишите выигрышную стратегию Вани.
2. Укажите три таких значения $S$, при которых у Пети есть выигрышная стратегия, причём

   – Петя не может выиграть за один ход, но

   – Петя может выиграть своим вторым ходом независимо от того, как будет ходить Ваня.

   Для каждого из указанных значений $S$ опишите выигрышную стратегию Пети.
3. Укажите значение $S$, при котором у Вани есть выигрышная стратегия, позволяющая ему выиграть первым или вторым ходом при любой игре Пети, однако у Вани нет стратегии, которая позволит ему гарантированно выиграть 1-м ходом.

Для указанного значения $S$ опишите выигрышную стратегию Вани. Постройте дерево всех партий, возможных при этой выигрышной стратегии Вани (в виде рисунка или таблицы). На рёбрах дерева указывайте, кто делает ход, в узлах – количество камней в позиции.

© СтатГрад 2016−2017 уч. г. Публикация в Интернете или печатных изданиях без письменного согласия СтатГрад запрещена

**27** Дан набор из $N$ неотрицательных целых чисел, меньших 1000. Для каждого числа вычисляется сумма цифр его десятичной записи. Необходимо определить, какая сумма цифр реже всего встречается у чисел этого набора. Если таких сумм несколько, нужно вывести наибольшую из них.

Напишите эффективную по времени и по памяти программу для решения этой задачи.

Программа считается эффективной по времени, если при увеличении количества исходных чисел $N$ в $k$ раз время работы программы увеличивается не более чем в $k$ раз.

Программа считается эффективной по памяти, если память, необходимая для хранения всех переменных программы, не превышает одного килобайта и не увеличивается с ростом $N$.

Максимальная оценка за правильную (не содержащую синтаксических ошибок и дающую правильный ответ при любых допустимых входных данных) программу, эффективную по времени и по памяти, – 4 балла.

Максимальная оценка за правильную программу, эффективную только по времени или только по памяти, – 3 балла.

Максимальная оценка за правильную программу, не удовлетворяющую требованиям эффективности, – 2 балла.

Вы можете сдать **одну** или **две** программы решения задачи. Если Вы сдадите две программы, каждая из них будет оцениваться независимо от другой, итоговой станет **бóльшая** из двух оценок.

Перед текстом программы кратко опишите алгоритм решения. Укажите использованный язык программирования и его версию.

**Описание входных и выходных данных**

В первой строке входных данных задаётся количество чисел $N$ ($1 \le N \le 10\,000$). В каждой из последующих $N$ строк записано одно неотрицательное число, меньшее 1000.

*Пример входных данных:*

```
5
4
15
24
18
60
```

*Пример выходных данных для приведённого примера входных данных:*

```
9
```

У чисел заданного набора реже всего – по одному разу – встречаются суммы 4 и 9, в ответе выводится бóльшая из них.

© СтатГрад 2016−2017 уч. г. Публикация в Интернете или печатных изданиях без письменного согласия СтатГрад запрещена