Тренировочная работа №1 по ИНФОРМАТИКЕ
11 класс
14 сентября 2018 года
Вариант ИН10103

Выполнена: ФИО_____ класс _____

Инструкция по выполнению работы

Работа состоит из двух частей, включающих в себя 27 заданий. Часть 1 содержит 23 задания с кратким ответом. Часть 2 содержит 4 задания с развёрнутым ответом.

На выполнение работы отводится 3 часа 55 минут (235 минут).

Ответы к заданиям 1–23 записываются в виде числа, последовательности букв или цифр.

Для выполнения заданий 24–27 Вам необходимо написать развёрнутый ответ в произвольной форме.

При выполнении заданий можно пользоваться черновиком. **Записи в черновике не учитываются при оценивании работы.**

Баллы, полученные Вами за выполненные задания, суммируются. Постарайтесь выполнить как можно больше заданий и набрать наибольшее количество баллов.

Желаем успеха!

© СтатГрад 2018−2019 уч. г. Публикация в Интернете или печатных изданиях без письменного согласия СтатГрад запрещена

В заданиях используются следующие соглашения.

1. Обозначения для логических связок (операций):
a) *отрицание* (инверсия, логическое НЕ) обозначается ¬ (например, ¬A);
b) *конъюнкция* (логическое умножение, логическое И) обозначается /\ (например, A /\ B) либо & (например, A & B);
c) *дизъюнкция* (логическое сложение, логическое ИЛИ) обозначается \/ (например, A \/ B) либо | (например, A | B);
d) *следование* (импликация) обозначается → (например, A → B);
e) *тождество* обозначается ≡ (например, A ≡ B); выражение A ≡ B истинно тогда и только тогда, когда значения A и B совпадают (либо они оба истинны, либо они оба ложны);
f) символ 1 используется для обозначения истины (истинного высказывания); символ 0 – для обозначения лжи (ложного высказывания).

2. Два логических выражения, содержащие переменные, называются *равносильными* (эквивалентными), если значения этих выражений совпадают при любых значениях переменных. Так, выражения A → B и (¬A) \/ B равносильны, а A \/ B и A /\ B неравносильны (значения выражений разные, например, при A = 1, B = 0).

3. Приоритеты логических операций: инверсия (отрицание), конъюнкция (логическое умножение), дизъюнкция (логическое сложение), импликация (следование), тождество. Таким образом, ¬A /\ B \/ C /\ D означает то же, что и ((¬A) /\ B) \/ (C /\ D).
Возможна запись A /\ B /\ C вместо (A /\ B) /\ C. То же относится и к дизъюнкции: возможна запись A \/ B \/ C вместо (A \/ B) \/ C.

4. Обозначения Мбайт и Кбайт используются в традиционном для информатики смысле – как обозначения единиц измерения, соотношение которых с единицей «байт» выражается степенью двойки.

© СтатГрад 2018−2019 уч. г. Публикация в Интернете или печатных изданиях без письменного согласия СтатГрад запрещена

Часть 1

Ответами к заданиям 1–23 являются число, последовательность букв или цифр. Впишите ответы в указанном месте без пробелов, запятых и других дополнительных символов.

1 Вычислите значение выражения $B9_{16} - 271_8$. Ответ запишите в десятичной системе счисления.

Ответ: _____.

2 Логическая функция F задаётся выражением

$$((y \to x) \equiv (x \to w)) \wedge (z \vee x).$$

Дан частично заполненный фрагмент, содержащий **не повторяющиеся** строки таблицы истинности функции F.

Определите, какому столбцу таблицы истинности соответствует каждая из переменных x, y, z, w.

Переменная 1	Переменная 2	Переменная 3	Переменная 4	Функция
???	???	???	???	F
0			0	1
0	0	0		1
		0		1

В ответе напишите буквы x, y, z, w в том порядке, в котором идут соответствующие им столбцы (сначала буква, соответствующая первому столбцу; затем буква, соответствующая второму столбцу, и т. д.) Буквы в ответе пишите подряд, никаких разделителей между буквами ставить не нужно.

Пример. Пусть задано выражение $x \to y$, зависящее от двух переменных x и y, и фрагмент таблицы истинности:

Переменная 1	Переменная 2	Функция
???	???	F
0	1	0

Тогда первому столбцу соответствует переменная y, а второму столбцу соответствует переменная x. В ответе нужно написать yx.

Ответ: _____.

© СтатГрад 2018−2019 уч. г. Публикация в Интернете или печатных изданиях без письменного согласия СтатГрад запрещена

3

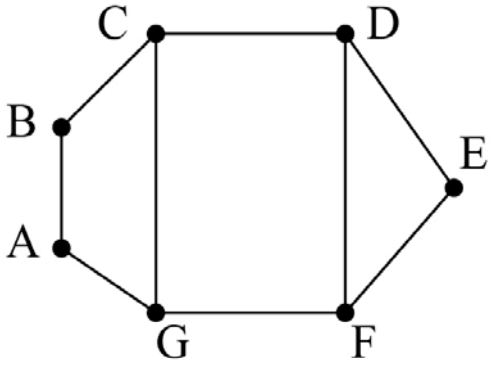

На рисунке схема дорог изображена в виде графа, в таблице содержатся сведения о длине этих дорог в километрах.

	П1	**П2**	**П3**	**П4**	**П5**	**П6**	**П7**
П1			11	15		20	
П2			17			14	12
П3	11	17			6		
П4	15					8	
П5			6				9
П6	20	14		8			
П7		12			9		

Так как таблицу и схему рисовали независимо друг от друга, нумерация населённых пунктов в таблице никак не связана с буквенными обозначениями на графе. Известно, что длина дороги DE меньше, чем длина дороги AB. Определите длину дороги AG. В ответе запишите целое число – длину дороги в километрах.

Ответ: _____.

© СтатГрад 2018−2019 уч. г. Публикация в Интернете или печатных изданиях без письменного согласия СтатГрад запрещена

4

Даны фрагменты двух таблиц из базы данных. Каждая строка таблицы 2 содержит информацию о ребёнке и об одном из его родителей. Информация представлена значением поля ID в соответствующей строке таблицы 1. На основании имеющихся данных определите ID человека, у которого в момент достижения 60 полных лет было наибольшее количество внуков и внучек. При вычислении ответа учитывайте только информацию из приведённых фрагментов таблиц.

Таблица 1

ID	Фамилия_И.О.	Пол	Год_рождения
127	Петренко А.В.	М	1935
148	Петренко Д.И.	М	2000
182	Петренко Е.П.	Ж	1942
212	Петренко И.А.	М	1975
243	Петренко Н.Н.	Ж	1975
254	Штейн А.Б.	М	1977
314	Петренко Е.И.	М	1999
404	Дулевич М.А.	Ж	1970
512	Тишко О.К.	Ж	1991
517	Дулевич В.К.	М	1996
630	Штейн Б.В.	М	1954
741	Петрова А.Е.	Ж	1958
830	Штейн А.Н.	Ж	1978
849	Косых Н.Н.	Ж	1952
…	…	…	

Таблица 2

ID_Родителя	ID_Ребенка
127	212
182	212
212	148
243	148
254	314
127	404
182	404
404	512
404	517
630	254
741	254
830	314
849	243
849	830
…	…

Ответ: _____.

5

По каналу связи передаются сообщения, содержащие только семь букв: А, Б, И, К, Л, О, С. Для передачи используется двоичный код, удовлетворяющий условию Фано. Кодовые слова для некоторых букв известны: А – 001, И – 01, С – 10. Какое **наименьшее** количество двоичных знаков потребуется для кодирования слова КОЛОБОК?

Примечание. Условие Фано означает, что ни одно кодовое слово не является началом другого кодового слова.

Ответ: _____.

© СтатГрад 2018−2019 уч. г. Публикация в Интернете или печатных изданиях без письменного согласия СтатГрад запрещена

6 Автомат обрабатывает натуральное число $N > 1$ по следующему алгоритму.

1. Строится двоичная запись числа N.
2. Последняя цифра двоичной записи удаляется.
3. Если исходное число N было нечётным, в конец записи (справа) дописываются цифры 10, если четным – 01.
4. Результат переводится в десятичную систему и выводится на экран.

Пример. Дано число $N = 13$. Алгоритм работает следующим образом.

1. Двоичная запись числа N: 1101.
2. Удаляется последняя цифра, новая запись: 110.
3. Исходное число нечётно, дописываются цифры 10, новая запись: 11010.
4. На экран выводится число 26.

Какое число нужно ввести в автомат, чтобы в результате получилось 2017?

Ответ: _____.

7 В ячейки электронной таблицы записаны числа, как показано на рисунке:

	A	B	C	D	E	F
1			1	20	300	4000
2			2	30	400	5000
3			3	40	500	6000
4			4	50	600	7000
5			5	60	700	8000
6			6	70	800	9000

В ячейке A5 записали формулу =$E3+D$4. Затем ячейку A5 скопировали в одну из ячеек диапазона A1:B6, после чего в этой ячейке появилось числовое значение 900. В какую ячейку выполнялось копирование?

Примечание. Знак $ обозначает абсолютную адресацию.

Ответ: _____.

© СтатГрад 2018−2019 уч. г. Публикация в Интернете или печатных изданиях без письменного согласия СтатГрад запрещена

8 Запишите число, которое будет напечатано в результате выполнения следующей программы. Для Вашего удобства программа представлена на пяти языках программирования.

Бейсик

```
DIM S, N AS INTEGER
S = 0
N = 40
WHILE S + N < 100
  S = S + 25
  N = N - 5
WEND
PRINT S
```

Python

```
s = 0
n = 40
while s + n < 100:
  s = s + 25
  n = n - 5
print(s)
```

Алгоритмический язык

```
алг
нач
  цел s, n
  s := 0
  n := 40
  нц пока s + n < 100
    s := s + 25
    n := n - 5
  кц
  вывод s
кон
```

Паскаль

```
var s, n: integer;
begin
  s := 0;
  n := 40;
  while s + n < 100 do begin
    s := s + 25;
    n := n - 5
  end;
  writeln(s)
end.
```

C++

```
#include <iostream>
using namespace std;
int main()
{
  int s = 0, n = 40;
  while (s + n < 100) {
    s = s + 25;
    n = n - 5;
  }
  cout << s;
  return 0;
}
```

Ответ: _____.

9 Автоматическая фотокамера производит растровые изображения размером 512 на 300 пикселей. При этом объём файла с изображением не может превышать 150 Кбайт, упаковка данных не производится. Какое максимальное количество цветов можно использовать в палитре?

Ответ: _____.

© СтатГрад 2018−2019 уч. г. Публикация в Интернете или печатных изданиях без письменного согласия СтатГрад запрещена

10 Михаил составляет 6-буквенные коды. В кодах разрешается использовать только буквы А, Б, В, Г, при этом код не может начинаться с гласной и не может содержать двух одинаковых букв подряд. Сколько различных кодов может составить Михаил?

Ответ: _____.

11 Ниже на пяти языках программирования записан рекурсивный алгоритм F.

Бейсик

```
SUB F(n)
  IF n < 8 THEN
    F(n + 3)
    PRINT n
    F(2 * n)
  END IF
END SUB
```

Паскаль

```
procedure F(n: integer);
begin
  if n < 8 then begin
    F(n + 3);
    write(n);
    F(2 * n)
  end
end;
```

C++

```
void F(int n)
{
  if (n < 8) {
    F(n + 3);
    std::cout << n;
    F(2 * n);
  }
}
```

Python

```
def F(n):
  if n < 8:
    F(n + 3)
    print(n)
    F(2 * n)
```

Алгоритмический язык

```
алг F(цел n)
нач
  если n < 8 то
    F(n + 3)
    вывод n
    F(2 * n)
  все
кон
```

Запишите подряд без пробелов и разделителей все числа, которые будут показаны на экране при выполнении вызова F(1). Числа должны быть записаны в том же порядке, в котором они выводятся на экран.

Ответ: _____.

© СтатГрад 2018−2019 уч. г. Публикация в Интернете или печатных изданиях без письменного согласия СтатГрад запрещена

12 В терминологии сетей TCP/IP маской сети называется двоичное число, определяющее, какая часть IP-адреса узла сети относится к адресу сети, а какая – к адресу самого узла в этой сети. При этом в маске сначала (в старших разрядах) стоят единицы, а затем с некоторого места – нули. Обычно маска записывается по тем же правилам, что и IP-адрес, – в виде четырёх байтов, причём каждый байт записывается в виде десятичного числа. Адрес сети получается в результате применения поразрядной конъюнкции к заданному IP-адресу узла и маске.
Например, если IP-адрес узла равен 231.32.255.131, а маска равна 255.255.240.0, то адрес сети равен 231.32.240.0.
Для узла с IP-адресом 98.162.71.94 адрес сети равен 98.162.71.64. Чему равно наибольшее возможное значение последнего (самого правого) байта маски? Ответ запишите в виде десятичного числа.

Ответ: _____.

13 Каждый сотрудник предприятия получает электронный пропуск, на котором записаны личный код сотрудника, номер подразделения и некоторая дополнительная информация. Личный код состоит из 13 символов, каждый из которых может быть русской буквой (используется 30 различных букв, каждая буква может быть заглавной или строчной) или одной из цифр от 1 до 9 (ноль для записи кодов не используется). Для записи кода на пропуске отведено минимально возможное целое число байт. При этом используют посимвольное кодирование, все символы кодируют одинаковым минимально возможным количеством бит. Номер подразделения – целое число от 1 до 500, он записан на пропуске как двоичное число и занимает минимально возможное целое число байт. Всего на пропуске хранится 40 байт данных. Сколько байт выделено для хранения дополнительных сведений об одном сотруднике? В ответе запишите только целое число – количество байт.

Ответ: _____.

© СтатГрад 2018−2019 уч. г. Публикация в Интернете или печатных изданиях без письменного согласия СтатГрад запрещена

14 Исполнитель Редактор получает на вход строку цифр и преобразует её. Редактор может выполнять две команды, в обеих командах *v* и *w* обозначают цепочки цифр.

А) **заменить** (*v*, *w*).

Эта команда заменяет в строке первое слева вхождение цепочки *v* на цепочку *w*. Например, выполнение команды

заменить (111, 27)

преобразует строку 05111150 в строку 0527150.

Если в строке нет вхождений цепочки *v*, то выполнение команды **заменить** (*v*, *w*) не меняет эту строку.

Б) **нашлось** (*v*).

Эта команда проверяет, встречается ли цепочка *v* в строке исполнителя Редактор. Если она встречается, то команда возвращает логическое значение «истина», в противном случае возвращает значение «ложь». Строка исполнителя при этом не изменяется.

Цикл
    ПОКА *условие*
        последовательность команд
    КОНЕЦ ПОКА
выполняется, пока условие истинно.

Какая строка получится в результате применения приведённой ниже программы к строке, состоящей из 84 единиц?

НАЧАЛО
ПОКА **нашлось** (11111)
    заменить (222, 1)
    заменить (111, 2)
КОНЕЦ ПОКА
КОНЕЦ

Ответ: _____.

© СтатГрад 2018−2019 уч. г. Публикация в Интернете или печатных изданиях без письменного согласия СтатГрад запрещена

15

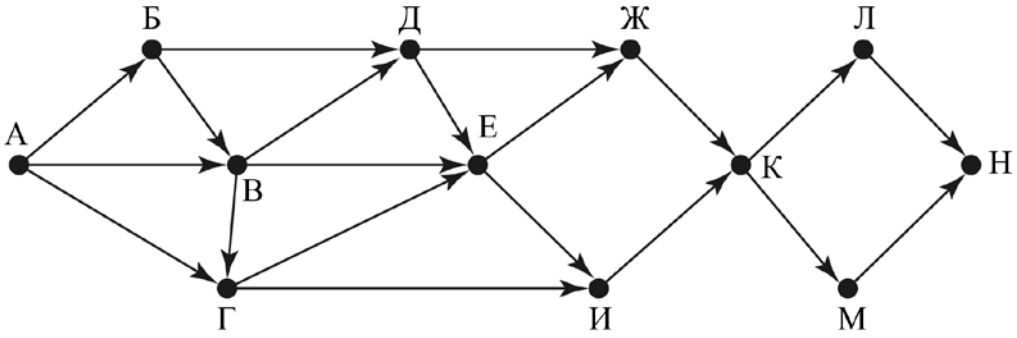

На рисунке изображена схема дорог, связывающих города А, Б, В, Г, Д, Е, Ж, И, К, Л, М, Н. По каждой дороге можно двигаться только в одном направлении, указанном стрелкой.

Сколько существует различных путей из города А в город Н, проходящих через город Д?

Ответ: _____.

16 Значение выражения $49^6 + 7^{18} - 21$ записали в системе счисления с основанием 7. Сколько цифр 6 содержится в этой записи?

Ответ: _____.

17 В языке запросов поискового сервера для обозначения логической операции «ИЛИ» используется символ «|», а для логической операции «И» – символ «&». В таблице приведены запросы и количество найденных по ним страниц некоторого сегмента сети Интернет.

Запрос	**Найдено страниц (в тысячах)**
суффикс	108
суффикс | корень	358
суффикс & корень	71
уравнение	320
уравнение & суффикс	0
уравнение | корень	433

Какое количество страниц (в тысячах) будет найдено по запросу

уравнение & корень?

Считается, что все запросы выполнялись практически одновременно, так что набор страниц, содержащих все искомые слова, не изменялся за время выполнения запросов.

Ответ: _____.

© СтатГрад 2018−2019 уч. г. Публикация в Интернете или печатных изданиях без письменного согласия СтатГрад запрещена

18 Для какого наибольшего целого неотрицательного числа A выражение

$$(2x + 3y < 30) \vee (x + y \geq A)$$

тождественно истинно при любых целых неотрицательных x и y?

Ответ: _____.

19 Представленный ниже на пяти языках программирования фрагмент программы обрабатывает элементы одномерного целочисленного массива A с индексами от 0 до 9. Перед началом выполнения данного фрагмента эти элементы массива имели значения 2, 4, 1, 6, 2, 7, 3, 2, 2, 1 (т. е. $A[0] = 2$, $A[1] = 4$, …, $A[9] = 1$). Определите значение переменной s после выполнения фрагмента.

Бейсик

```
N = 10
s = 0
FOR i = 1 TO N-1
  IF A(i-1) > 2*A(i) THEN
    A(i) = 2*A(i)
    s = s + A(i)
  END IF
NEXT i
```

Паскаль

```
N := 10;
s := 0;
for i:=1 to N-1 do begin
  if A[i-1] > 2*A[i] then begin
    A[i] := 2*A[i];
    s := s + A[i]
  end
end;
```

C++

```
N = 10;
s = 0;
for (i = 1; i < N; ++i) {
  if (A[i-1] > 2*A[i]) {
    A[i] = 2*A[i];
    s = s + A[i];
  }
}
```

Алгоритмический язык

```
N := 10
s := 0
нц для i от 1 до N-1
  если A[i-1] > 2*A[i] то
    A[i] := 2*A[i]
    s := s + A[i]
  все
кц
```

Python

```
n = 10
s = 0
for i in range(1,n):
  if A[i-1] > 2*A[i]:
    A[i] = 2 * A[i]
    s = s + A[i]
```

Ответ: _____.

© СтатГрад 2018−2019 уч. г. Публикация в Интернете или печатных изданиях без письменного согласия СтатГрад запрещена

20 Ниже на пяти языках записан алгоритм. Получив на вход число x, этот алгоритм печатает два числа a и b. Укажите **наибольшее** из таких чисел x, при вводе которых алгоритм печатает сначала 2, а потом 10.

Бейсик

```
DIM X, A, B AS INTEGER
INPUT X
A = 0: B = 1
WHILE X > 0
  IF X MOD 2 > 0 THEN
    A = A + X MOD 12
  ELSE
    B = B * (X MOD 12)
  END IF
  X = X \ 12
WEND
PRINT A
PRINT B
```

Паскаль

```
var x, a, b: longint;
begin
  readln(x);
  a := 0; b := 1;
  while x > 0 do begin
    if x mod 2 > 0 then
      a := a + x mod 12
    else
      b := b * (x mod 12);
    x := x div 12;
  end;
  writeln(a); write(b);
end.
```

C++

```
#include <iostream>
using namespace std;
int main()
{
  int x, a, b;
  cin >> x;
  a = 0; b = 1;
  while (x > 0) {
    if (x%2 > 0) a += x%12;
    else         b *= x%12;
    x = x / 12;
  }
  cout << a << endl << b << endl;
  return 0;
}
```

Алгоритмический язык

```
алг
нач
  цел x, a, b
  ввод x
  a := 0; b := 1
  нц пока x > 0
    если mod(x,2)>0
      то a := a + mod(x,12)
      иначе b := b * mod(x,12)
    все
    x := div(x,12)
  кц
  вывод a, нс, b
кон
```

Python

```
x = int(input())
a=0; b=1
while x > 0:
  if x%2 > 0:
    a += x%12
  else:
    b *= x%12
  x = x//12
print(a, b)
```

Ответ: _____.

© СтатГрад 2018−2019 уч. г. Публикация в Интернете или печатных изданиях без письменного согласия СтатГрад запрещена

21 Какое число будет напечатано в результате работы следующей программы? Для Вашего удобства программа приведена на пяти языках программирования.

Бейсик

```
DIM A, B, T, M, R AS INTEGER
A = -11: B = 11
M = A: R = F(A)
FOR T = A TO B
   IF F(T) <= R THEN
      M = T
      R = F(T)
   END IF
NEXT T
PRINT M+R

FUNCTION F(x)
  F = 2*(x*x-50)*(x*x-50)+6
END FUNCTION
```

Паскаль

```
var a, b, t, M, R :integer;
function F(x:integer):integer;
  begin
    F := 2*(x*x-50)*(x*x-50)+6
  end;
begin
  a := -11; b := 11;
  M := a; R := F(a);
  for t := a to b do begin
    if F(t) <= R then begin
       M := t;
       R := F(t)
    end
  end;
  write(M+R)
end.
```

C++

```
#include <iostream>
using namespace std;
int F(int x)
{
  return 2*(x*x-50)*(x*x-50)+6;
}
int main()
{
  int a, b, t, M, R;
  a = -11; b = 11;
  M = a; R = F(a);
  for (t=a; t<=b; ++t) {
    if (F(t) <= R) {
      M = t; R = F(t);
    }
  }
  cout << M+R;
  return 0;
}
```

Алгоритмический язык

```
алг
нач
  цел a, b, t, M, R
  a := -11; b := 11
  M := a; R := F(a)
  нц для t от a до b
    если F(t) <= R
      то M := t; R := F(t)
    все
  кц
  вывод M+R
кон
алг цел F(цел x)
нач
  знач := 2*(x*x-50)*(x*x-50)+6
кон
```

Python

```
def F(x):
  return 2*(x*x-50)*(x*x-50)+6
a=-11; b=11
M=a; R=F(a)
for t in range(a,b+1):
  if F(t) <= R:
    M=t; R=F(t)
print(M+R)
```

Ответ: _____.

© СтатГрад 2018−2019 уч. г. Публикация в Интернете или печатных изданиях без письменного согласия СтатГрад запрещена

22 Исполнитель РазДваТри преобразует число на экране.
У исполнителя есть две команды, которым присвоены номера:
1. Прибавить 1
2. Умножить на 2
3. Прибавить 3
Первая команда увеличивает число на экране на 1, вторая умножает его на 2, третья увеличивает на 3.
Программа для исполнителя РазДваТри – это последовательность команд.
Сколько существует программ, которые преобразуют исходное число 3 в число 16 и при этом траектория вычислений содержит число 12?
Траектория вычислений – это последовательность результатов выполнения всех команд программы. Например, для программы **312** при исходном числе 6 траектория будет состоять из чисел 9, 10, 20.

Ответ: _____.

23 Сколько существует различных наборов значений логических переменных $x_1, x_2, ..., x_9, y_1, y_2, ..., y_9$, которые удовлетворяют всем перечисленным ниже условиям?

$(x_1 \to y_1) \wedge (x_1 \vee x_2) \wedge \neg(x_1 \wedge x_2) = 1$
$(x_2 \to y_2) \wedge (x_2 \vee x_3) \wedge \neg(x_2 \wedge x_3) = 1$
…
$(x_8 \to y_8) \wedge (x_8 \vee x_9) \wedge \neg(x_8 \wedge x_9) = 1$
$(x_9 \to y_9) = 1$

В ответе **<u>не нужно</u>** перечислять все различные наборы значений переменных $x_1, x_2, ..., x_9, y_1, y_2, ..., y_9$, при которых выполнена данная система равенств. В качестве ответа Вам нужно указать количество таких наборов.

Ответ: _____.

© СтатГрад 2018−2019 уч. г. Публикация в Интернете или печатных изданиях без письменного согласия СтатГрад запрещена

Часть 2

Для записи ответов на задания этой части (24–27) используйте отдельный лист. Запишите сначала номер задания (24, 25 и т. д.), а затем – полное решение. Ответы записывайте чётко и разборчиво.

24 Факториалом натурального числа n (обозначается $n!$) называется произведение всех натуральных чисел от 1 до n. Например, $4! = 1 \cdot 2 \cdot 3 \cdot 4 = 24$.
Дано целое положительное число A. Необходимо найти ближайшее к A число, которое является точным факториалом какого-либо натурального числа. Если два точных факториала одинаково близки к A, нужно выбрать меньший из них. Например, для $A = 15$ нужно получить ответ 6, а для $A = 20$ – ответ 24.
Для решения этой задачи ученик написал программу, но, к сожалению, его программа неправильная.

Ниже эта программа для Вашего удобства приведена на пяти языках программирования.

Бейсик

```
DIM A, K, F AS INTEGER
INPUT A
K = 0
F = 1
WHILE F <= A
  K = K + 1
  F = F * K
WEND
IF F - A > A - F\K THEN
  F = F\K
  K = K - 1
END IF
PRINT K
END
```

Python

```
a = int(input())
k = 0
f = 1
while f <= a:
  k += 1
  f *= k
if f - a > a - f//k:
  f //= k
  k -= 1
print(k)
```

Алгоритмический язык

```
алг
нач
  цел a, k, f
  ввод a
  k := 0
  f := 1
  нц пока f <= a
    k := k + 1
    f := f * k
  кц
  если f-a > a - div(f,k)
    то f := div(f,k)
       k := k - 1
  все
  вывод k
кон
```

Паскаль

```
var a, k, f: integer;
begin
  read(a);
  k := 0;
  f := 1;
  while f <= a do begin
    k := k + 1;
    f := f * k
  end;
  if f-a > a - f div k
    then begin
      f := f div k;
      k := k - 1
    end;
  writeln(k)
end.
```

© СтатГрад 2018−2019 уч. г. Публикация в Интернете или печатных изданиях без письменного согласия СтатГрад запрещена

C++

```
#include <iostream>
using namespace std;
int main(){
  int a, k, f;
  cin >> a;
  k = 0;
  f = 1;
  while (f <= a) {
    ++k;
    f *= k;
  }
  if (f-a > a - f/k - a) {
    f /= k;
    --k;
  }
  cout << k;
  return 0;
}
```

Последовательно выполните следующее.

1. Напишите, что выведет эта программа при вводе $A = 7$.
2. Приведите пример числа A, при котором программа выведет верный ответ. Укажите этот ответ.
3. Найдите в программе все ошибки (известно, что их не больше двух) и исправьте их. Для каждой ошибки выпишите строку, в которой она допущена, и приведите эту же строку в исправленном виде.

Достаточно указать ошибки и способ их исправления для одного языка программирования.

Обратите внимание: Вам нужно исправить приведённую программу, а не написать свою. Вы можете только заменять ошибочные строки, но не можете удалять строки или добавлять новые. Заменять следует только ошибочные строки: за исправления, внесённые в строки, не содержащие ошибок, баллы будут снижаться.

25 Дан массив, содержащий 2018 положительных целых чисел, не превышающих 15 000. Необходимо уменьшить на удвоенное значение минимального элемента массива те элементы, которые более чем вдвое превышают этот минимум, и вывести изменённый массив по одному элементу в строке.

Например, для исходного массива из 5 элементов 40 100 27 90 54 программа должна вывести числа 40 46 27 36 54 по одному числу в строке (минимальный элемент исходного массива равен 27, элементы, бóльшие 54, уменьшены на 54).

Напишите на одном из языков программирования программу для решения этой задачи.

© СтатГрад 2018−2019 уч. г. Публикация в Интернете или печатных изданиях без письменного согласия СтатГрад запрещена

Исходные данные объявлены так, как показано ниже. Запрещается использовать переменные, не описанные ниже, но разрешается не использовать часть из описанных переменных.

Бейсик

```
CONST N=2018
DIM A(N) AS INTEGER
DIM I, K, M AS INTEGER
FOR I = 1 TO N
    INPUT A(I)
NEXT I
…
END
```

Python

```
# кроме уже указанных
# допускается использование
# целочисленных переменных
# k, m
a = []
N = 2018
for i in range(0, n):
    a.append(int(input()))
…
```

Алгоритмический язык

```
алг
нач
    цел N=2018
    целтаб a[1:N]
    цел i, k, m
    нц для i от 1 до N
        ввод a[i]
    кц
    …
Кон
```

Паскаль

```
const
    N=2018;
var
    a: array [1..N] of integer;
    i, k, m: integer;
begin
    for i:=1 to N do
        readln(a[i]);
    …
end.
```

C++

```
#include <iostream>
using namespace std;
const int N=2018;
int main(){
    int a[N];
    int i, k, m;
    for (i=0; i<N; ++i)
        cin >> a[i];
    …
    return 0;
}
```

В качестве ответа Вам необходимо привести фрагмент программы, который должен находиться на месте многоточия. Вы можете записать решение также на другом языке программирования (укажите название и используемую версию языка программирования, например Free Pascal 2.6). В этом случае Вы должны использовать те же самые исходные данные и переменные, какие были предложены в условии.

© СтатГрад 2018−2019 уч. г. Публикация в Интернете или печатных изданиях без письменного согласия СтатГрад запрещена

26 Два игрока, Петя и Ваня, играют в следующую игру. Перед игроками лежат две кучи камней. Игроки ходят по очереди, первый ход делает Петя. За один ход игрок может **добавить** в одну из куч **один камень** или **увеличить количество камней в куче в два раза**. Например, пусть в одной куче 6 камней, а в другой 9 камней; такую позицию мы будем обозначать (6, 9). За один ход из позиции (6, 9) можно получить любую из четырёх позиций: (7, 9), (12, 9), (6, 10), (6, 18). Чтобы делать ходы, у каждого игрока есть неограниченное количество камней.

Игра завершается в тот момент, когда суммарное количество камней в кучах становится не менее 62. Победителем считается игрок, сделавший последний ход, то есть первым получивший позицию, в которой в кучах будет 62 или больше камней.

В начальный момент в первой куче было 10 камней, во второй куче – S камней, $1 \le S \le 51$.

Будем говорить, что игрок имеет *выигрышную стратегию*, если он может выиграть при любых ходах противника. Описать стратегию игрока – значит описать, какой ход он должен сделать в любой ситуации, которая ему может встретиться при различной игре противника. В описание выигрышной стратегии не следует включать ходы играющего по ней игрока, которые не являются для него безусловно выигрышными, то есть не гарантируют выигрыш независимо от игры противника.

Выполните следующие задания.

Задание 1.

а) Назовите все значения S, при которых Петя может выиграть первым ходом, причём у Пети есть ровно один выигрывающий ход.

б) Назовите минимальное значение S, при котором Ваня может выиграть первым ходом в случае неудачного первого хода Пети.

Задание 2.

Укажите такое значение S, при котором у Пети есть выигрышная стратегия, причём Петя не может выиграть первым ходом, но может выиграть своим вторым ходом независимо от того, как будет ходить Ваня. Для указанного значения S опишите выигрышную стратегию Пети.

Задание 3.

Укажите такое значение S, при котором у Вани есть выигрышная стратегия, позволяющая ему выиграть первым или вторым ходом при любой игре Пети, и при этом у Вани нет стратегии, которая позволит ему гарантированно выиграть первым ходом.

Для указанного значения S опишите выигрышную стратегию Вани. Постройте дерево всех партий, возможных при этой выигрышной стратегии Вани (в виде рисунка или таблицы). В узлах дерева указывайте игровые позиции. Дерево не должно содержать партий, невозможных при реализации выигрывающим игроком своей выигрышной стратегии. Например, полное дерево игры не будет верным ответом на это задание.

© СтатГрад 2018−2019 уч. г. Публикация в Интернете или печатных изданиях без письменного согласия СтатГрад запрещена

27 Дана последовательность N целых положительных чисел. Рассматриваются все пары элементов последовательности, находящихся на расстоянии не меньше 6 друг от друга (разница в индексах элементов должна быть 6 или более). Необходимо определить максимальную сумму такой пары.

Описание входных и выходных данных

В первой строке входных данных задаётся количество чисел N ($7 \le N \le 1000$). В каждой из последующих N строк записано одно натуральное число, не превышающее 10000.

Пример входных данных:

```
8
1
3
5
4
6
7
9
8
```

Пример выходных данных для приведённого выше примера входных данных:

```
11
```

Пояснение. Из 8 чисел можно составить 3 пары, удовлетворяющие условию. Это будут элементы с индексами 1 и 7, 1 и 8, 2 и 8. Для заданного набора чисел получаем пары (1, 9), (1, 8), (3, 8). Максимальная сумма чисел в этих парах равна 11.

Напишите эффективную по времени и по памяти программу для решения этой задачи.

Программа считается эффективной по времени, если при увеличении количества исходных чисел N в k раз время работы программы увеличивается не более чем в k раз.

Программа считается эффективной по памяти, если память, необходимая для хранения всех переменных программы, не превышает 1 килобайта и не увеличивается с ростом N.

Максимальная оценка за правильную (не содержащую синтаксических ошибок и дающую правильный ответ при любых допустимых входных данных) программу, эффективную по времени и по памяти, – 4 балла.

Максимальная оценка за правильную программу, эффективную только по времени или только по памяти, – 3 балла.

Максимальная оценка за правильную программу, не удовлетворяющую требованиям эффективности, – 2 балла.

© СтатГрад 2018−2019 уч. г. Публикация в Интернете или печатных изданиях без письменного согласия СтатГрад запрещена

Вы можете сдать **одну** или **две** программы решения задачи. Если Вы сдадите две программы, каждая из них будет оцениваться независимо от другой, итоговой станет **бóльшая** из двух оценок.

Перед текстом программы кратко опишите алгоритм решения. Укажите использованный язык программирования и его версию.

© СтатГрад 2018−2019 уч. г. Публикация в Интернете или печатных изданиях без письменного согласия СтатГрад запрещена

Тренировочная работа №1 по ИНФОРМАТИКЕ
11 класс
14 сентября 2018 года
Вариант ИН10104

Выполнена: ФИО_____ класс _____

Инструкция по выполнению работы

Работа состоит из двух частей, включающих в себя 27 заданий. Часть 1 содержит 23 задания с кратким ответом. Часть 2 содержит 4 задания с развёрнутым ответом.

На выполнение работы отводится 3 часа 55 минут (235 минут).

Ответы к заданиям 1–23 записываются в виде числа, последовательности букв или цифр.

Для выполнения заданий 24–27 Вам необходимо написать развёрнутый ответ в произвольной форме.

При выполнении заданий можно пользоваться черновиком. **Записи в черновике не учитываются при оценивании работы.**

Баллы, полученные Вами за выполненные задания, суммируются. Постарайтесь выполнить как можно больше заданий и набрать наибольшее количество баллов.

Желаем успеха!

© СтатГрад 2018−2019 уч. г. Публикация в Интернете или печатных изданиях без письменного согласия СтатГрад запрещена

В заданиях используются следующие соглашения.

1. Обозначения для логических связок (операций):
a) *отрицание* (инверсия, логическое НЕ) обозначается ¬ (например, ¬A);
b) *конъюнкция* (логическое умножение, логическое И) обозначается /\ (например, A /\ B) либо & (например, A & B);
c) *дизъюнкция* (логическое сложение, логическое ИЛИ) обозначается \/ (например, A \/ B) либо | (например, A | B);
d) *следование* (импликация) обозначается → (например, A → B);
e) *тождество* обозначается ≡ (например, A ≡ B); выражение A ≡ B истинно тогда и только тогда, когда значения A и B совпадают (либо они оба истинны, либо они оба ложны);
f) символ 1 используется для обозначения истины (истинного высказывания); символ 0 – для обозначения лжи (ложного высказывания).

2. Два логических выражения, содержащие переменные, называются *равносильными* (эквивалентными), если значения этих выражений совпадают при любых значениях переменных. Так, выражения A → B и (¬A) \/ B равносильны, а A \/ B и A /\ B неравносильны (значения выражений разные, например, при A = 1, B = 0).

3. Приоритеты логических операций: инверсия (отрицание), конъюнкция (логическое умножение), дизъюнкция (логическое сложение), импликация (следование), тождество. Таким образом, ¬A /\ B \/ C /\ D означает то же, что и ((¬A) /\ B) \/ (C /\ D).
Возможна запись A /\ B /\ C вместо (A /\ B) /\ C. То же относится и к дизъюнкции: возможна запись A \/ B \/ C вместо (A \/ B) \/ C.

4. Обозначения Мбайт и Кбайт используются в традиционном для информатики смысле – как обозначения единиц измерения, соотношение которых с единицей «байт» выражается степенью двойки.

© СтатГрад 2018−2019 уч. г. Публикация в Интернете или печатных изданиях без письменного согласия СтатГрад запрещена

Часть 1

Ответами к заданиям 1–23 являются число, последовательность букв или цифр. Впишите ответы в указанном месте без пробелов, запятых и других дополнительных символов.

1 Вычислите значение выражения $253_8 - AB_{16}$. Ответ запишите в десятичной системе счисления.

Ответ: _____.

2 Логическая функция F задаётся выражением

$$((x \to y) \equiv (y \to z)) \wedge (y \vee w).$$

Дан частично заполненный фрагмент, содержащий **неповторяющиеся** строки таблицы истинности функции F.

Определите, какому столбцу таблицы истинности соответствует каждая из переменных x, y, z, w.

Переменная 1	Переменная 2	Переменная 3	Переменная 4	Функция
???	???	???	???	F
0		0		1
0	0		0	1
			0	1

В ответе напишите буквы x, y, z, w в том порядке, в котором идут соответствующие им столбцы (сначала буква, соответствующая первому столбцу; затем буква, соответствующая второму столбцу, и т. д.) Буквы в ответе пишите подряд, никаких разделителей между буквами ставить не нужно.

Пример. Пусть задано выражение $x \to y$, зависящее от двух переменных x и y, и фрагмент таблицы истинности:

Переменная 1	Переменная 2	Функция
???	???	F
0	1	0

Тогда первому столбцу соответствует переменная y, а второму столбцу соответствует переменная x. В ответе нужно написать yx.

Ответ: _____.

© СтатГрад 2018−2019 уч. г. Публикация в Интернете или печатных изданиях без письменного согласия СтатГрад запрещена

3

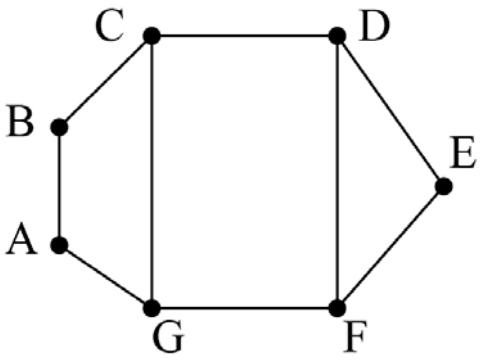

На рисунке схема дорог изображена в виде графа, в таблице содержатся сведения о длине этих дорог в километрах.

	П1	**П2**	**П3**	**П4**	**П5**	**П6**	**П7**
П1			11	15		20	
П2			17			14	12
П3	11	17			6		
П4	15					8	
П5			6				9
П6	20	14		8			
П7		12			9		

Так как таблицу и схему рисовали независимо друг от друга, нумерация населённых пунктов в таблице никак не связана с буквенными обозначениями на графе. Известно, что длина дороги DE больше, чем длина дороги AB. Определите длину дороги AG. В ответе запишите целое число – длину дороги в километрах.

Ответ: _____.

© СтатГрад 2018−2019 уч. г. Публикация в Интернете или печатных изданиях без письменного согласия СтатГрад запрещена

4

Даны фрагменты двух таблиц из базы данных. Каждая строка таблицы 2 содержит информацию о ребёнке и об одном из его родителей. Информация представлена значением поля ID в соответствующей строке таблицы 1. На основании имеющихся данных определите ID человека, у которого в момент достижения 50 полных лет было наибольшее количество внуков и внучек. При вычислении ответа учитывайте только информацию из приведённых фрагментов таблиц.

Таблица 1

ID	Фамилия_И.О.	Пол	Год_рождения
127	Петренко А.В.	М	1935
148	Петренко Д.И.	М	2000
182	Петренко Е.П.	Ж	1942
212	Петренко И.А.	М	1975
243	Петренко Н.Н.	Ж	1975
254	Штейн А.Б.	М	1977
314	Петренко Е.И.	М	1999
404	Дулевич М.А.	Ж	1970
512	Тишко О.К.	Ж	1991
517	Дулевич В.К.	М	1996
630	Штейн Б.В.	М	1954
741	Петрова А.Е.	Ж	1958
830	Штейн А.Н.	Ж	1978
849	Косых Н.Н.	Ж	1952
…	…	…	

Таблица 2

ID_Родителя	ID_Ребёнка
127	212
182	212
212	148
243	148
254	314
127	404
182	404
404	512
404	517
630	254
741	254
830	314
849	243
849	830
…	…

Ответ: _____.

5

По каналу связи передаются сообщения, содержащие только семь букв: А, Б, Г, И, Н, Р, Т. Для передачи используется двоичный код, удовлетворяющий условию Фано. Кодовые слова для некоторых букв известны: Г – 110, И – 01, Т – 10. Какое наименьшее количество двоичных знаков потребуется для кодирования слова БАРАБАН?

Примечание. Условие Фано означает, что ни одно кодовое слово не является началом другого кодового слова.

Ответ: _____.

© СтатГрад 2018−2019 уч. г. Публикация в Интернете или печатных изданиях без письменного согласия СтатГрад запрещена

6 Автомат обрабатывает натуральное число $N > 1$ по следующему алгоритму.

1. Строится двоичная запись числа N.
2. Последняя цифра двоичной записи удаляется.
3. Если исходное число N было нечётным, в конец записи (справа) дописываются цифры 10, если чётным – 01.
4. Результат переводится в десятичную систему и выводится на экран.

Пример. Дано число $N = 13$. Алгоритм работает следующим образом.

1. Двоичная запись числа N: 1101.
2. Удаляется последняя цифра, новая запись: 110.
3. Исходное число нечётно, дописываются цифры 10, новая запись: 11010.
4. На экран выводится число 26.

Какое число нужно ввести в автомат, чтобы в результате получилось 2018?

Ответ: _____.

7 В ячейки электронной таблицы записаны числа, как показано на рисунке:

	A	B	C	D	E	F
1			1	20	300	4000
2			2	30	400	5000
3			3	40	500	6000
4			4	50	600	7000
5			5	60	700	8000
6			6	70	800	9000

В ячейке B2 записали формулу =$C3+D$5. Затем ячейку B2 скопировали в одну из ячеек диапазона A1:B6, после чего в этой ячейке появилось числовое значение 11. В какую ячейку выполнялось копирование?
Примечание. Знак $ обозначает абсолютную адресацию.

Ответ: _____.

© СтатГрад 2018−2019 уч. г. Публикация в Интернете или печатных изданиях без письменного согласия СтатГрад запрещена

8 Запишите число, которое будет напечатано в результате выполнения следующей программы. Для Вашего удобства программа представлена на пяти языках программирования.

Бейсик

```
DIM S, N AS INTEGER
S = 0
N = 40
WHILE S + N < 100
  S = S + 20
  N = N - 5
WEND
PRINT S
```

Python

```
s = 0
n = 40
while s + n < 100:
  s = s + 20
  n = n - 5
print(s)
```

Алгоритмический язык

```
алг
нач
  цел s, n
  s := 0
  n := 40
  нц пока s + n < 100
    s := s + 20
    n := n - 5
  кц
  вывод s
кон
```

Паскаль

```
var s, n: integer;
begin
  s := 0;
  n := 40;
  while s + n < 100 do begin
    s := s + 20;
    n := n - 5
  end;
  writeln(s)
end.
```

C++

```
#include <iostream>
using namespace std;
int main()
{
  int s = 0, n = 40;
  while (s + n < 100) {
    s = s + 20;
    n = n - 5;
  }
  cout << s;
  return 0;
}
```

Ответ: _____.

9 Автоматическая фотокамера производит растровые изображения размером 1024 на 600 пикселей. При этом объём файла с изображением не может превышать 300 Кбайт, упаковка данных не производится. Какое максимальное количество цветов можно использовать в палитре?

Ответ: _____.

© СтатГрад 2018−2019 уч. г. Публикация в Интернете или печатных изданиях без письменного согласия СтатГрад запрещена

10 Михаил составляет 5-буквенные коды. В кодах разрешается использовать только буквы А, Б, В, Г, Д, при этом код не может начинаться с гласной и не может содержать двух одинаковых букв подряд. Сколько различных кодов может составить Михаил?

Ответ: _____.

11 Ниже на пяти языках программирования записан рекурсивный алгоритм F.

Бейсик

```
SUB F(n)
  IF n < 8 THEN
    F(2 * n)
    PRINT n
    F(n + 3)
  END IF
END SUB
```

Паскаль

```
procedure F(n: integer);
begin
  if n < 8 then begin
    F(2 * n);
    write(n);
    F(n + 3)
  end
end;
```

C++

```
void F(int n)
{
  if (n < 8) {
    F(2 * n);
    std::cout << n;
    F(n + 3);
  }
}
```

Python

```
def F(n):
  if n < 8:
    F(2 * n)
    print(n)
    F(n + 3)
```

Алгоритмический язык

```
алг F(цел n)
нач
  если n < 8 то
    F(2 * n)
    вывод n
    F(n + 3)
  все
кон
```

Запишите подряд без пробелов и разделителей все числа, которые будут показаны на экране при выполнении вызова F(1). Числа должны быть записаны в том же порядке, в котором они выводятся на экран.

Ответ: _____.

© СтатГрад 2018−2019 уч. г. Публикация в Интернете или печатных изданиях без письменного согласия СтатГрад запрещена

12 В терминологии сетей TCP/IP маской сети называется двоичное число, определяющее, какая часть IP-адреса узла сети относится к адресу сети, а какая – к адресу самого узла в этой сети. При этом в маске сначала (в старших разрядах) стоят единицы, а затем с некоторого места – нули. Обычно маска записывается по тем же правилам, что и IP-адрес, – в виде четырёх байтов, причём каждый байт записывается в виде десятичного числа. Адрес сети получается в результате применения поразрядной конъюнкции к заданному IP-адресу узла и маске.

Например, если IP-адрес узла равен 231.32.255.131, а маска равна 255.255.240.0, то адрес сети равен 231.32.240.0.

Для узла с IP-адресом 98.162.71.94 адрес сети равен 98.162.71.64. Чему равно наименьшее возможное значение последнего (самого правого) байта маски? Ответ запишите в виде десятичного числа.

Ответ: _____.

13 Каждый сотрудник предприятия получает электронный пропуск, на котором записаны личный код сотрудника, номер подразделения и некоторая дополнительная информация. Личный код состоит из 11 символов, каждый из которых может быть русской буквой (используется 28 различных букв, каждая буква может быть заглавной или строчной) или одной из цифр от 1 до 9 (ноль для записи кодов не используется). Для записи кода на пропуске отведено минимально возможное целое число байт. При этом используют посимвольное кодирование, все символы кодируют одинаковым минимально возможным количеством бит. Номер подразделения – целое число от 1 до 700, он записан на пропуске как двоичное число и занимает минимально возможное целое число байт. Всего на пропуске хранится 30 байт данных. Сколько байт выделено для хранения дополнительных сведений об одном сотруднике? В ответе запишите только целое число – количество байт.

Ответ: _____.

© СтатГрад 2018−2019 уч. г. Публикация в Интернете или печатных изданиях без письменного согласия СтатГрад запрещена

14 Исполнитель Редактор получает на вход строку цифр и преобразует её. Редактор может выполнять две команды, в обеих командах *v* и *w* обозначают цепочки цифр.

А) **заменить** (*v*, *w*).

Эта команда заменяет в строке первое слева вхождение цепочки *v* на цепочку *w*. Например, выполнение команды

заменить (111, 27)

преобразует строку 05111150 в строку 0527150.

Если в строке нет вхождений цепочки *v*, то выполнение команды **заменить** (*v*, *w*) не меняет эту строку.

Б) **нашлось** (*v*).

Эта команда проверяет, встречается ли цепочка *v* в строке исполнителя Редактор. Если она встречается, то команда возвращает логическое значение «истина», в противном случае возвращает значение «ложь». Строка исполнителя при этом не изменяется.

Цикл
    ПОКА *условие*
        последовательность команд
    КОНЕЦ ПОКА
выполняется, пока условие истинно.

Какая строка получится в результате применения приведённой ниже программы к строке, состоящей из 77 единиц?

НАЧАЛО
ПОКА **нашлось** (11111)
    заменить (222, 1)
    заменить (111, 2)
КОНЕЦ ПОКА
КОНЕЦ

Ответ: _____.

© СтатГрад 2018−2019 уч. г. Публикация в Интернете или печатных изданиях без письменного согласия СтатГрад запрещена

15

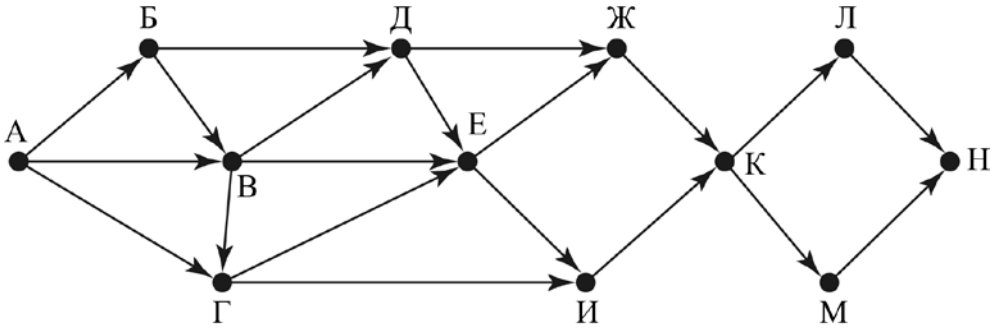

На рисунке изображена схема дорог, связывающих города А, Б, В, Г, Д, Е, Ж, И, К, Л, М, Н. По каждой дороге можно двигаться только в одном направлении, указанном стрелкой.

Сколько существует различных путей из города А в город Н, проходящих через город Г?

Ответ: _____.

16 Значение выражения $49^7 + 7^{20} - 28$ записали в системе счисления с основанием 7. Сколько цифр 6 содержится в этой записи?

Ответ: _____.

17 В языке запросов поискового сервера для обозначения логической операции «ИЛИ» используется символ «|», а для логической операции «И» – символ «&». В таблице приведены запросы и количество найденных по ним страниц некоторого сегмента сети Интернет.

Запрос	**Найдено страниц (в тысячах)**
суффикс	117
суффикс | корень	345
суффикс & корень	72
уравнение	284
уравнение & суффикс	0
уравнение & корень	190

Какое количество страниц (в тысячах) будет найдено по запросу

уравнение | корень?

Считается, что все запросы выполнялись практически одновременно, так что набор страниц, содержащих все искомые слова, не изменялся за время выполнения запросов.

Ответ: _____.

© СтатГрад 2018−2019 уч. г. Публикация в Интернете или печатных изданиях без письменного согласия СтатГрад запрещена

18 Для какого наименьшего целого неотрицательного числа A выражение

$$(2x + 3y > 30) \vee (x + y \le A)$$

тождественно истинно при любых целых неотрицательных x и y?

Ответ: _____.

19 Представленный ниже на пяти языках программирования фрагмент программы обрабатывает элементы одномерного целочисленного массива A с индексами от 0 до 9. Перед началом выполнения данного фрагмента эти элементы массива имели значения 3, 1, 1, 5, 2, 9, 4, 3, 2, 1 (т. е. $A[0] = 3$, $A[1] = 1$, …, $A[9] = 1$). Определите значение переменной s после выполнения фрагмента.

Бейсик

```
N = 10
s = 0
FOR i = 1 TO N-1
  IF A(i-1) > 2*A(i) THEN
    A(i) = 2*A(i)
    s = s + A(i)
  END IF
NEXT i
```

Паскаль

```
N := 10;
s := 0;
for i:=1 to N-1 do begin
  if A[i-1] > 2*A[i] then begin
    A[i] := 2*A[i];
    s := s + A[i]
  end
end;
```

C++

```
N = 10;
s = 0;
for (i = 1; i > N; ++i) {
  if (A[i-1] > 2*A[i]) {
    A[i] = 2*A[i];
    s = s + A[i];
  }
}
```

Алгоритмический язык

```
N := 10
s := 0
нц для i от 1 до N-1
  если A[i-1] > 2*A[i] то
    A[i] := 2*A[i]
    s := s + A[i]
  все
кц
```

Python

```
n = 10
s = 0
for i in range(1,n):
  if A[i-1] > 2*A[i]:
    A[i] = 2 * A[i]
    s = s + A[i]
```

Ответ: _____.

© СтатГрад 2018−2019 уч. г. Публикация в Интернете или печатных изданиях без письменного согласия СтатГрад запрещена

20 Ниже на пяти языках записан алгоритм. Получив на вход число x, этот алгоритм печатает два числа a и b. Укажите **наименьшее** из таких чисел x, при вводе которых алгоритм печатает сначала 2, а потом 10.

Бейсик

```
DIM X, A, B AS INTEGER
INPUT X
A = 0: B = 1
WHILE X > 0
  IF X MOD 2 > 0 THEN
    A = A + X MOD 12
  ELSE
    B = B * (X MOD 12)
  END IF
  X = X \ 12
WEND
PRINT A
PRINT B
```

Паскаль

```
var x, a, b: longint;
begin
  readln(x);
  a := 0; b := 1;
  while x > 0 do begin
    if x mod 2 > 0 then
      a := a + x mod 12
    else
      b := b * (x mod 12);
    x := x div 12;
  end;
  writeln(a); write(b);
end.
```

C++

```
#include <iostream>
using namespace std;
int main()
{
  int x, a, b;
  cin >> x;
  a = 0; b = 1;
  while (x > 0) {
    if (x%2 > 0) a += x%12;
    else         b *= x%12;
    x = x / 12;
  }
  cout << a << endl << b << endl;
  return 0;
}
```

Алгоритмический язык

```
алг
нач
  цел x, a, b
  ввод x
  a := 0; b := 1
  нц пока x > 0
    если mod(x,2)>0
      то a := a + mod(x,12)
      иначе b := b * mod(x,12)
    все
    x := div(x,12)
  кц
  вывод a, нс, b
кон
```

Python

```
x = int(input())
a=0; b=1
while x > 0:
  if x%2 > 0:
    a += x%12
  else:
    b *= x%12
  x = x//12
print(a, b)
```

Ответ: _____.

© СтатГрад 2018−2019 уч. г. Публикация в Интернете или печатных изданиях без письменного согласия СтатГрад запрещена

21 Какое число будет напечатано в результате работы следующей программы? Для Вашего удобства программа приведена на пяти языках программирования.

Бейсик

```
DIM A, B, T, M, R AS INTEGER
A = -11: B = 11
M = A: R = F(A)
FOR T = A TO B
   IF F(T) < R THEN
      M = T
      R = F(T)
   END IF
NEXT T
PRINT M+R

FUNCTION F(x)
  F = 2*(x*x-50)*(x*x-50)+6
END FUNCTION
```

Паскаль

```
var a, b, t, M, R :integer;
function F(x:integer):integer;
  begin
    F := 2*(x*x-50)*(x*x-50)+6
  end;
begin
  a := -11; b := 11;
  M := a; R := F(a);
  for t := a to b do begin
    if F(t) < R then begin
       M := t;
       R := F(t)
    end
  end;
  write(M+R)
end.
```

C++

```
#include <iostream>
using namespace std;
int F(int x)
{
  return 2*(x*x-50)*(x*x-50)+6;
}
int main()
{
  int a, b, t, M, R;
  a = -11; b = 11;
  M = a; R = F(a);
  for (t=a; t<=b; ++t) {
    if (F(t) < R) {
      M = t; R = F(t);
    }
  }
  cout << M+R;
  return 0;
}
```

Алгоритмический язык

```
алг
нач
  цел a, b, t, M, R
  a := -11; b := 11
  M := a; R := F(a)
  нц для t от a до b
    если F(t) < R
      то M := t; R := F(t)
    все
  кц
  вывод M+R
кон
алг цел F(цел x)
нач
  знач := 2*(x*x-50)*(x*x-50)+6
кон
```

Python

```
def F(x):
  return 2*(x*x-50)*(x*x-50)+6
a=-11; b=11
M=a; R=F(a)
for t in range(a,b+1):
  if F(t) < R:
    M=t; R=F(t)
print(M+R)
```

Ответ: _____.

© СтатГрад 2018−2019 уч. г. Публикация в Интернете или печатных изданиях без письменного согласия СтатГрад запрещена

22 Исполнитель РазДваТри преобразует число на экране.
У исполнителя есть две команды, которым присвоены номера:
1. прибавить 1
2. умножить на 2
3. прибавить 3
Первая команда увеличивает число на экране на 1, вторая умножает его на 2, третья увеличивает на 3.
Программа для исполнителя РазДваТри – это последовательность команд.
Сколько существует программ, которые преобразуют исходное число 2 в число 14 и при этом траектория вычислений содержит число 10?
Траектория вычислений – это последовательность результатов выполнения всех команд программы. Например, для программы **312** при исходном числе 6 траектория будет состоять из чисел 9, 10, 20.

Ответ: _____.

23 Сколько существует различных наборов значений логических переменных $x_1, x_2, ..., x_7, y_1, y_2, ..., y_7$, которые удовлетворяют всем перечисленным ниже условиям?
$(x_1 \to y_1) \wedge (x_1 \vee x_2) \wedge \neg(x_1 \wedge x_2) = 1$
$(x_2 \to y_2) \wedge (x_2 \vee x_3) \wedge \neg(x_2 \wedge x_3) = 1$
…
$(x_6 \to y_6) \wedge (x_6 \vee x_7) \wedge \neg(x_6 \wedge x_7) = 1$
$(x_7 \to y_7) = 1$
В ответе **<u>не нужно</u>** перечислять все различные наборы значений переменных $x_1, x_2, ..., x_7, y_1, y_2, ..., y_7$, при которых выполнена данная система равенств. В качестве ответа Вам нужно указать количество таких наборов.

Ответ: _____.

© СтатГрад 2018−2019 уч. г. Публикация в Интернете или печатных изданиях без письменного согласия СтатГрад запрещена

Часть 2

Для записи ответов на задания этой части (24–27) используйте отдельный лист. Запишите сначала номер задания (24, 25 и т. д.), а затем – полное решение. Ответы записывайте чётко и разборчиво.

24 Факториалом натурального числа n (обозначается $n!$) называется произведение всех натуральных чисел от 1 до n. Например, $4! = 1 \cdot 2 \cdot 3 \cdot 4 = 24$.
Дано целое положительное число A. Необходимо найти ближайшее к A число, которое является точным факториалом какого-либо натурального числа. Если два точных факториала одинаково близки к A, нужно выбрать меньший из них. Например, для $A = 15$ нужно получить ответ 6, а для $A = 20$ – ответ 24.
Для решения этой задачи ученик написал программу, но, к сожалению, его программа неправильная.

Ниже эта программа для Вашего удобства приведена на пяти языках программирования.

Бейсик

```
DIM A, K, F AS INTEGER
INPUT A
K = 1
F = 1
WHILE F < A
  K = K + 1
  F = F * K
WEND
IF F - A >= F\K - A THEN
  F = F\K
END IF
PRINT K
END
```

Python

```
a = int(input())
k = 1
f = 1
while f < a:
  k += 1
  f *= k
if f - a >= f//k - a:
  f //= k
print(k)
```

Алгоритмический язык

```
алг
нач
  цел a, k, f
  ввод a
  k := 1
  f := 1
  нц пока f < a
    k := k + 1
    f := f * k
  кц
  если f-a >= div(f,k)-a
    то f := div(f,k)
  все
  вывод k
кон
```

Паскаль

```
var a, k, f: integer;
begin
  read(a);
  k := 1;
  f := 1;
  while f < a do begin
    k := k + 1;
    f := f * k
  end;
  if f-a >= f div k - a
    then f := f div k;
  writeln(k)
end.
```

© СтатГрад 2018−2019 уч. г. Публикация в Интернете или печатных изданиях без письменного согласия СтатГрад запрещена

C++

```
#include <iostream>
using namespace std;
int main(){
  int a, k, f;
  cin >> a;
  k = 1;
  f = 1;
  while (f < a) {
    ++k;
    f *= k;
  }
  if (f-a >= f/k - a)
    f = f/k;
  cout << k;
  return 0;
}
```

Последовательно выполните следующее.

1. Напишите, что выведет эта программа при вводе $A = 5$.
2. Приведите пример числа A, при котором программа выведет верный ответ. Укажите этот ответ.
3. Найдите в программе все ошибки (известно, что их не больше двух) и исправьте их. Для каждой ошибки выпишите строку, в которой она допущена, и приведите эту же строку в исправленном виде.

Достаточно указать ошибки и способ их исправления для одного языка программирования.

Обратите внимание: Вам нужно исправить приведённую программу, а не написать свою. Вы можете только заменять ошибочные строки, но не можете удалять строки или добавлять новые. Заменять следует только ошибочные строки: за исправления, внесённые в строки, не содержащие ошибок, баллы будут снижаться.

25 Дан массив, содержащий 2018 положительных целых чисел, не превышающих 15 000. Необходимо удвоить те элементы этого массива, которые меньше удвоенного минимального элемента, и вывести изменённый массив по одному элементу в строке.

Например, для исходного массива из 5 элементов 60 47 27 95 54 программа должна вывести числа 60 94 54 95 54 по одному числу в строке (минимальный элемент исходного массива равен 27, удвоены все элементы, меньшие 54).

Напишите на одном из языков программирования программу для решения этой задачи.

© СтатГрад 2018−2019 уч. г. Публикация в Интернете или печатных изданиях без письменного согласия СтатГрад запрещена

Исходные данные объявлены так, как показано ниже. Запрещается использовать переменные, не описанные ниже, но разрешается не использовать часть из описанных переменных.

Бейсик

```
CONST N=2018
DIM A(N) AS INTEGER
DIM I, K, M AS INTEGER
FOR I = 1 TO N
    INPUT A(I)
NEXT I
…
END
```

Python

```
# кроме уже указанных
# допускается использование
# целочисленных переменных
# k, m
a = []
N = 2018
for i in range(0, n):
    a.append(int(input()))
…
```

Алгоритмический язык

```
алг
нач
    цел N=2018
    целтаб a[1:N]
    цел i, k, m
    нц для i от 1 до N
        ввод a[i]
    кц
    …
Кон
```

Паскаль

```
const
    N=2018;
var
    a: array [1..N] of integer;
    i, k, m: integer;
begin
    for i:=1 to N do
        readln(a[i]);
    …
end.
```

C++

```
#include <iostream>
using namespace std;
const int N=2018;
int main(){
    int a[N];
    int i, k, m;
    for (i=0; i<N; ++i)
        cin >> a[i];
    …
    return 0;
}
```

В качестве ответа Вам необходимо привести фрагмент программы, который должен находиться на месте многоточия. Вы можете записать решение также на другом языке программирования (укажите название и используемую версию языка программирования, например Free Pascal 2.6). В этом случае Вы должны использовать те же самые исходные данные и переменные, какие были предложены в условии.

© СтатГрад 2018−2019 уч. г. Публикация в Интернете или печатных изданиях без письменного согласия СтатГрад запрещена

26 Два игрока, Петя и Ваня, играют в следующую игру. Перед игроками лежат две кучи камней. Игроки ходят по очереди, первый ход делает Петя. За один ход игрок может **добавить** в одну из куч **один камень** или **увеличить количество камней в куче в два раза**. Например, пусть в одной куче 6 камней, а в другой 9 камней; такую позицию мы будем обозначать (6, 9). За один ход из позиции (6, 9) можно получить любую из четырёх позиций: (7, 9), (12, 9), (6, 10), (6, 18). Чтобы делать ходы, у каждого игрока есть неограниченное количество камней.

Игра завершается в тот момент, когда суммарное количество камней в кучах становится не менее 50. Победителем считается игрок, сделавший последний ход, то есть первым получивший позицию, в которой в кучах будет 50 или больше камней.

В начальный момент в первой куче было 8 камней, во второй куче – S камней, $1 \le S \le 41$.

Будем говорить, что игрок имеет *выигрышную стратегию*, если он может выиграть при любых ходах противника. Описать стратегию игрока – значит описать, какой ход он должен сделать в любой ситуации, которая ему может встретиться при различной игре противника. В описание выигрышной стратегии не следует включать ходы играющего по ней игрока, которые не являются для него безусловно выигрышными, то есть не гарантируют выигрыш независимо от игры противника.

Выполните следующие задания.

Задание 1.

а) Назовите все значения S, при которых Петя может выиграть первым ходом, причём у Пети есть ровно один выигрывающий ход.

б) Назовите минимальное значение S, при котором Ваня может выиграть первым ходом в случае неудачного первого хода Пети.

Задание 2.

Укажите такое значение S, при котором у Пети есть выигрышная стратегия, причём Петя не может выиграть первым ходом, но может выиграть своим вторым ходом независимо от того, как будет ходить Ваня. Для указанного значения S опишите выигрышную стратегию Пети.

Задание 3.

Укажите такое значение S, при котором у Вани есть выигрышная стратегия, позволяющая ему выиграть первым или вторым ходом при любой игре Пети, и при этом у Вани нет стратегии, которая позволит ему гарантированно выиграть первым ходом.

Для указанного значения S опишите выигрышную стратегию Вани. Постройте дерево всех партий, возможных при этой выигрышной стратегии Вани (в виде рисунка или таблицы). В узлах дерева указывайте игровые позиции. Дерево не должно содержать партий, невозможных при реализации выигрывающим игроком своей выигрышной стратегии. Например, полное дерево игры не будет верным ответом на это задание.

© СтатГрад 2018−2019 уч. г. Публикация в Интернете или печатных изданиях без письменного согласия СтатГрад запрещена

27 Дана последовательность N целых положительных чисел. Рассматриваются все пары элементов последовательности, находящихся на расстоянии не меньше 8 друг от друга (разница в индексах элементов должна быть 8 или более). Необходимо определить максимальную сумму такой пары.

Описание входных и выходных данных

В первой строке входных данных задаётся количество чисел N ($9 \le N \le 1000$). В каждой из последующих N строк записано одно натуральное число, не превышающее 10000.

Пример входных данных:

```
10
1
3
5
4
6
7
9
10
12
11
```

Пример выходных данных для приведённого выше примера входных данных:

```
14
```

Пояснение. Из 10 чисел можно составить 3 пары, удовлетворяющие условию. Это будут элементы с индексами 1 и 9, 1 и 10, 2 и 10. Для заданного набора чисел получаем пары (1, 12), (1, 11), (3, 11). Максимальная сумма чисел в этих парах равна 14.

Напишите эффективную по времени и по памяти программу для решения этой задачи.

Программа считается эффективной по времени, если при увеличении количества исходных чисел N в k раз время работы программы увеличивается не более чем в k раз.

Программа считается эффективной по памяти, если память, необходимая для хранения всех переменных программы, не превышает 1 килобайта и не увеличивается с ростом N.

Максимальная оценка за правильную (не содержащую синтаксических ошибок и дающую правильный ответ при любых допустимых входных данных) программу, эффективную по времени и по памяти, – 4 балла.

Максимальная оценка за правильную программу, эффективную только по времени или только по памяти, – 3 балла.

Максимальная оценка за правильную программу, не удовлетворяющую требованиям эффективности, – 2 балла.

© СтатГрад 2018−2019 уч. г. Публикация в Интернете или печатных изданиях без письменного согласия СтатГрад запрещена

Вы можете сдать **одну** или **две** программы решения задачи. Если Вы сдадите две программы, каждая из них будет оцениваться независимо от другой, итоговой станет **бóльшая** из двух оценок.

Перед текстом программы кратко опишите алгоритм решения. Укажите использованный язык программирования и его версию.

© СтатГрад 2018−2019 уч. г. Публикация в Интернете или печатных изданиях без письменного согласия СтатГрад запрещена