Часть 1

Ответами к заданиям 1–23 являются число, последовательность букв или цифр. Впишите ответы в указанном месте <u>без пробелов, запятых и других дополнительных символов</u>.

1 Сколько существует натуральных чисел x, для которых выполняется неравенство $9B_{16} < x < 237_8$?

Ответ: _____.

2 Логическая функция F задаётся выражением:

$$((y \equiv w) \vee (z \to w)) \wedge (y \equiv (x \vee z)).$$

Дан частично заполненный фрагмент, содержащий **неповторяющиеся** строки таблицы истинности функции F.

Определите, какому столбцу таблицы истинности соответствует каждая из переменных w, x, y, z.

Переменная 1	Переменная 2	Переменная 3	Переменная 4	Функция
???	???	???	???	*F*
0	1	1	0	1
	1	0		1
0			1	1

В ответе напишите буквы w, x, y, z в том порядке, в котором идут соответствующие им столбцы (сначала буква, соответствующая первому столбцу, затем буква, соответствующая второму столбцу, и т. д.). Буквы в ответе пишите подряд, никаких разделителей между буквами ставить не нужно.

Пример. Пусть задано выражение $x \to y$, зависящее от двух переменных – x и y, и фрагмент таблицы истинности:

Переменная 1	Переменная 2	Функция
???	???	*F*
0	1	0

Тогда первому столбцу соответствует переменная y, а второму столбцу – переменная x. В ответе нужно написать: yx.

Ответ: _____.

© СтатГрад 2019−2020 уч. г. Публикация в интернете или печатных изданиях без письменного согласия СтатГрад запрещена

3

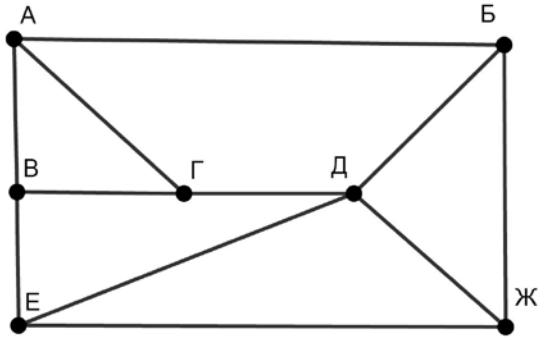

На рисунке схема дорог изображена в виде графа, в таблице содержатся сведения о длине этих дорог в километрах.

	П1	**П2**	**П3**	**П4**	**П5**	**П6**	**П7**
П1			10	7	8		
П2			12			20	19
П3	10	12				14	15
П4	7				9	11	
П5	8			9			23
П6		20	14	11			
П7		19	15		23		

Так как таблицу и схему рисовали независимо друг от друга, нумерация населённых пунктов в таблице никак не связана с буквенными обозначениями на графе. Известно, что длина дороги АГ больше, чем длина дороги ВГ. Определите длину дороги БЖ. В ответе запишите целое число – длину дороги в километрах.

Ответ: _____.

© СтатГрад 2019−2020 уч. г. Публикация в интернете или печатных изданиях без письменного согласия СтатГрад запрещена

4 Даны фрагменты двух таблиц из базы данных. Каждая строка таблицы 2 содержит информацию о ребёнке и об одном из его родителей. Информация представлена значением поля ID в соответствующей строке таблицы 1. На основании имеющихся данных определите ID мужчины, имевшего в момент достижения 30 полных лет наибольшее количество племянников и племянниц. При вычислении ответа учитывайте только информацию из приведённых фрагментов таблиц.

Примечание. Племянник (племянница) – сын (дочь) родного брата или сестры. Братья и сёстры считаются родными, если у них есть хотя бы один общий родитель (отец или мать).

Таблица 1

ID	Фамилия_И.О.	Пол	Дата рождения
162	Горбатко С.И.	Ж	09.05.1968
169	Гречко Е.И.	Ж	11.11.1993
253	Попович П.Н.	М	12.05.1999
351	Климук А.П.	Ж	13.04.1940
394	Попович Н.И.	Ж	08.09.1971
529	Савиных Г.А.	Ж	13.11.2017
609	Климук Н.П.	Ж	24.08.2016
717	Горбатко М.И.	М	17.06.1988
748	Климук О.И.	М	14.07.1964
807	Климук И.П.	М	01.03.2012
844	Савиных А.О.	Ж	22.12.1991
918	Горбатко Н.И.	М	12.04.1998
949	Климук П.О.	М	19.10.1988
966	Климук И.С.	Ж	15.02.1966
…	…	…	

Таблица 2

ID_Родителя	ID_Ребёнка
351	162
162	169
394	253
351	394
844	529
949	609
162	717
351	748
949	807
748	844
966	844
162	918
748	949
966	949
…	…

Ответ: _____.

5 По каналу связи передаются сообщения, содержащие только заглавные латинские буквы. Для передачи используется двоичный код, удовлетворяющий условию Фано. Кодовые слова для некоторых букв известны: A – 111, B – 000, C – 01, D – 1101, E – 100, F – 0010. Укажите кратчайшее возможное кодовое слово для буквы L. Если таких кодов несколько, укажите код с наименьшим числовым значением.

Примечание. Условие Фано означает, что ни одно кодовое слово не является началом другого кодового слова.

Ответ: _____.

© СтатГрад 2019−2020 уч. г. Публикация в интернете или печатных изданиях без письменного согласия СтатГрад запрещена

6 Автомат обрабатывает натуральное число N ($128 \le N \le 255$) по следующему алгоритму:

1. Строится восьмибитная двоичная запись числа N.
2. Все цифры двоичной записи заменяются на противоположные (0 на 1, 1 на 0).
3. Полученное число переводится в десятичную запись.
4. Из исходного числа вычитается полученное, разность выводится на экран.

Пример. Дано число $N = 131$. Алгоритм работает следующим образом:

1. Восьмибитная двоичная запись числа N: 10000011.
2. Все цифры заменяются на противоположные, новая запись: 01111100.
3. Десятичное значение полученного числа: 124.
4. На экран выводится число: 131 – 124 = 7.

Какое число нужно ввести в автомат, чтобы в результате получилось 185?

Ответ: _____.

7 Дан фрагмент электронной таблицы:

	A	B	C	D	E	F
1	10	20	30	40	50	60
2	70	80	90	100	200	300
3	400	=C4+D$2	600	700	800	900
4	1200	1400	1600	1800	2000	2200
5	2400	2600	2800		4000	5000
6	6000	7000	8000	9000	9300	9600

Формулу из ячейки B3 скопировали в ячейку D5. Какое числовое значение появится в ячейке D5 после копирования?

Примечание. Знак $ обозначает абсолютную адресацию.

Ответ: _____.

© СтатГрад 2019−2020 уч. г. Публикация в интернете или печатных изданиях без письменного согласия СтатГрад запрещена

8 Запишите число, которое будет напечатано в результате выполнения следующей программы. Для Вашего удобства программа представлена на пяти языках программирования.

Бейсик

```
DIM S, N AS INTEGER
S = 6
N = 1
WHILE S < 70
  S = S + 13
  N = N * 2
WEND
PRINT N
```

Python

```
s = 6
n = 1
while s < 70:
  s = s + 13
  n = n * 2
print(n)
```

Алгоритмический язык

```
алг
нач
  цел s, n
  s := 6
  n := 1
  нц пока s < 70
    s := s + 13
    n := n * 2
  кц
  вывод n
кон
```

Паскаль

```
var s, n: integer;
begin
  s := 6;
  n := 1;
  while s < 70 do begin
    s := s + 13;
    n := n * 2
  end;
  writeln(n)
end.
```

C++

```
#include <iostream>
using namespace std;
int main()
{
  int s = 6, n = 1;
  while (s < 70) {
    s = s + 13;
    n = n * 2;
  }
  cout << n;
  return 0;
}
```

Ответ: _____.

© СтатГрад 2019−2020 уч. г. Публикация в интернете или печатных изданиях без письменного согласия СтатГрад запрещена

9 В информационной системе хранятся изображения размером 160 x 128 пикселей, содержащие не более 64 различных цветов. Коды пикселей записываются подряд, никакая дополнительная информация об изображении не сохраняется, данные не сжимаются. Сколько Кбайт нужно выделить для хранения одного изображения? В ответе укажите только целое число – количество Кбайт, единицу измерения указывать не надо.

Ответ: _____.

10 Полина составляет 4-буквенные коды из букв П, О, Л, И, Н, А. Каждую букву можно использовать любое количество раз или совсем не использовать, при этом нельзя ставить подряд две гласные или две согласные. Сколько различных кодов может составить Полина?

Ответ: _____.

© СтатГрад 2019−2020 уч. г. Публикация в интернете или печатных изданиях без письменного согласия СтатГрад запрещена

11 Ниже на пяти языках программирования записан рекурсивный алгоритм F.

Бейсик

```
SUB F(n)
  PRINT n;
  IF n > 3 THEN
    F(n \ 2)
    F(n - 1)
  END IF
END SUB
```

Паскаль

```
procedure F(n: integer);
begin
  write(n);
  if n > 3 then begin
    F(n div 2);
    F(n - 1)
  end
end;
```

C++

```
void F(int n)
{
  std::cout << n;
  if (n > 3) {
    F(n / 2);
    F(n - 1);
  }
}
```

Python

```
def F(n):
  print(n, end='')
  if n > 3:
    F(n // 2)
    F(n - 1)
```

Алгоритмический язык

```
алг F(цел n)
нач
  вывод n
  если n > 3 то
    F(div(n,2))
    F(n - 1)
  все
кон
```

Запишите подряд без пробелов и разделителей все числа, которые будут показаны на экране при выполнении вызова F(7). Числа должны быть записаны в том же порядке, в котором они выводятся на экран.

Ответ: _____.

© СтатГрад 2019−2020 уч. г. Публикация в интернете или печатных изданиях без письменного согласия СтатГрад запрещена

12 В терминологии сетей TCP/IP маской сети называется двоичное число, определяющее, какая часть IP-адреса узла сети относится к адресу сети, а какая – к адресу самого узла в этой сети. При этом в маске сначала (в старших разрядах) стоят единицы, а затем с некоторого места – нули. Обычно маска записывается по тем же правилам, что и IP-адрес – в виде четырёх байтов, причём каждый байт записывается в виде десятичного числа. Адрес сети получается в результате применения поразрядной конъюнкции к заданному IP-адресу узла и маске.
Например, если IP-адрес узла равен 231.32.255.131, а маска равна 255.255.240.0, то адрес сети равен 231.32.240.0.

Для узла с IP-адресом 98.162.71.123 адрес сети равен 98.162.71.112. Чему равен последний (самый правый) байт маски? Ответ запишите в виде десятичного числа.

Ответ: _____.

13 Каждый сотрудник предприятия получает электронный пропуск, на котором записаны личный код сотрудника, код подразделения и некоторая дополнительная информация. Личный код состоит из 17 символов, каждый из которых может быть одной из 12 допустимых заглавных букв или одной из 8 цифр (цифры 0 и 3 не используются). Для записи кода на пропуске отведено минимально возможное целое число байтов. При этом используют посимвольное кодирование, все символы кодируют одинаковым минимально возможным количеством битов. Код подразделения – натуральное число, не превышающее 1000, он записан на пропуске как двоичное число и занимает минимально возможное целое число байтов. Всего на пропуске хранится 36 байт данных. Сколько байтов выделено для хранения дополнительных сведений об одном сотруднике? В ответе запишите только целое число – количество байтов.

Ответ: _____.

© СтатГрад 2019−2020 уч. г. Публикация в интернете или печатных изданиях без письменного согласия СтатГрад запрещена

14 Исполнитель Редактор получает на вход строку цифр и преобразует её. Редактор может выполнять две команды, в обеих командах *v* и *w* обозначают цепочки цифр.

А) **заменить** (*v*, *w*).

Эта команда заменяет в строке первое слева вхождение цепочки *v* на цепочку *w*. Например, выполнение команды

заменить (111, 27)

преобразует строку 05111150 в строку 0527150.

Если в строке нет вхождений цепочки *v*, то выполнение команды **заменить** (*v*, *w*) не меняет эту строку.

Б) **нашлось** (*v*).

Эта команда проверяет, встречается ли цепочка *v* в строке исполнителя Редактор. Если она встречается, то команда возвращает логическое значение «истина», в противном случае возвращает значение «ложь». Строка исполнителя при этом не изменяется.

Цикл
    ПОКА *условие*
        последовательность команд
    КОНЕЦ ПОКА
выполняется, пока условие истинно.

Какая строка получится в результате применения приведённой ниже программы к строке, состоящей из 77 единиц?

НАЧАЛО
ПОКА **нашлось** (111)
    заменить (111, 2)
    заменить (222, 11)
КОНЕЦ ПОКА
КОНЕЦ

Ответ: _____.

© СтатГрад 2019−2020 уч. г. Публикация в интернете или печатных изданиях без письменного согласия СтатГрад запрещена

15

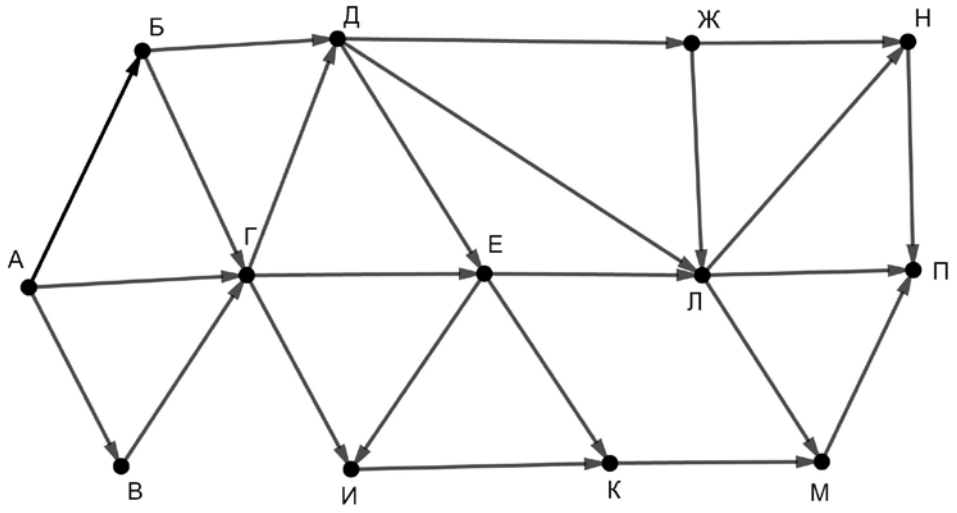

На рисунке – схема дорог, связывающих пункты А, Б, В, Г, Д, Е, Ж, И, К, Л, М, Н, П.

Сколько существует различных путей из пункта А в пункт П, проходящих через пункт Г и при этом не проходящих через пункт Е?

Ответ: _____.

16 Сколько единиц содержится в двоичной записи значения выражения $8^5 + 4^6 + 2^{12} - 16$?

Ответ: _____.

© СтатГрад 2019−2020 уч. г. Публикация в интернете или печатных изданиях без письменного согласия СтатГрад запрещена

17 В языке запросов поискового сервера для обозначения логической операции «ИЛИ» используется символ «|», а для логической операции «И» – символ «&». В таблице приведены запросы и количество найденных по ним страниц некоторого сегмента сети Интернет.

Запрос	**Найдено страниц (в тысячах)**
куб | *шар* | *луза*	144
куб & луза	0
куб	70
луза	45
шар	89
куб & шар	32

Какое количество страниц (в тысячах) будет найдено по запросу

шар & луза?

Считается, что все запросы выполнялись практически одновременно, так что набор страниц, содержащих все искомые слова, не изменялся за время выполнения запросов.

Ответ: _____.

18 Для какого наименьшего целого неотрицательного числа A выражение

$$(4x + 3y < A) \vee (x > y) \vee (y > 13)$$

тождественно истинно при любых целых неотрицательных x и y?

Ответ: _____.

© СтатГрад 2019−2020 уч. г. Публикация в интернете или печатных изданиях без письменного согласия СтатГрад запрещена

19 Представленный ниже на пяти языках программирования фрагмент программы обрабатывает элементы одномерного целочисленного массива *A* с индексами от 0 до 9. Перед началом выполнения данного фрагмента эти элементы массива имели значения 2, 4, 6, 1, 7, 2, 3, 6, 7, 2 (т. е. *A*[0] = 2, *A*[1] = 4, …, *A*[9] = 2). Определите значение переменной *s* после выполнения фрагмента.

Бейсик

```
s = 0
FOR k = 1 TO 9
  IF A(k) < A(k-1) THEN
    t = A(k)
    A(k) = A(k-1)
    A(k-1) = t
    s = s + k
  END IF
NEXT k
```

Паскаль

```
s := 0;
for k:=1 to 9 do begin
  if A[k] < A[k-1] then begin
    t := A[k];
    A[k] := A[k-1];
    A[k-1] := t;
    s := s + k
  end
end;
```

C++

```
s = 0;
for (k = 1; k < 10; ++k) {
  if (A[k] < A[k-1]) {
    t = A[k];
    A[k] = A[k-1];
    A[k-1] = t;
    s = s + k;
  }
}
```

Алгоритмический язык

```
s := 0
нц для k от 1 до 9
  если A[k] < A[k-1] то
    t := A[k]
    A[k] := A[k-1]
    A[k-1] := t
    s := s + k
  все
кц
```

Python

```
s = 0
for k in range(1,10):
  if A[k] < A[k-1]:
    t = A[k]
    A[k] = A[k-1]
    A[k-1] = t
    s = s + k
```

Ответ: _____.

© СтатГрад 2019−2020 уч. г. Публикация в интернете или печатных изданиях без письменного согласия СтатГрад запрещена

20 Ниже на пяти языках программирования записана программа, которая вводит натуральное число x, выполняет преобразования, а затем выводит два числа. Укажите **наименьшее** возможное значение x, при вводе которого программа выведет сначала 3, а потом 2.

Бейсик

```
DIM X, A, B AS INTEGER
INPUT X
A = 0: B = 0
WHILE X > 0
  IF X MOD 2 = 0 THEN
    A = A + 1
  ELSE
    B = B + 1
  END IF
  X = X \ 2
WEND
PRINT A, B
```

Паскаль

```
var x, a, b: integer;
begin
  readln(x);
  a := 0; b := 0;
  while x > 0 do begin
    if x mod 2 = 0 then
      a := a + 1
    else
      b := b + 1;
    x := x div 2;
  end;
  writeln(a, ' ', b);
end.
```

C++

```
#include <iostream>
using namespace std;
int main()
{
  int x, a, b;
  cin >> x;
  a = 0; b = 0;
  while (x > 0) {
    if (x%2 == 0) ++a;
    else          ++b;
    x = x / 2;
  }
  cout << a << ' ' << b << endl;
  return 0;
}
```

Алгоритмический язык

```
алг
нач
  цел x, a, b
  ввод x
  a := 0; b := 0
  нц пока x > 0
    если mod(x,2) = 0
      то a := a + 1
      иначе b := b + 1
    все
    x := div(x,2)
  кц
  вывод a, ' ', b
кон
```

Python

```
x = int(input())
a=0; b=0
while x > 0:
  if x%2 == 0:
    a += 1
  else:
    b += 1
  x = x//2
print(a, b)
```

Ответ: _____.

© СтатГрад 2019−2020 уч. г. Публикация в интернете или печатных изданиях без письменного согласия СтатГрад запрещена

21 Какое число будет напечатано в результате работы следующей программы? Для Вашего удобства программа приведена на пяти языках программирования.

Бейсик

```
DIM A, B, T, M, R AS INTEGER
A = -19: B = 19
M = A: R = F(A)
FOR T = A TO B
  IF F(T) <= R THEN
    M = T
    R = F(T)
  END IF
NEXT T
PRINT R-M

FUNCTION F(x)
  F = (x*x-90)*(x*x-90) + 6
END FUNCTION
```

Паскаль

```
var a, b, t, M, R :integer;
function F(x:integer):integer;
  begin
    F := (x*x-90)*(x*x-90) + 6
  end;
begin
  a := -19; b := 19;
  M := a; R := F(a);
  for t := a to b do begin
    if F(t) <= R then begin
       M := t;
       R := F(t)
    end
  end;
  write(R-M)
end.
```

C++

```
#include <iostream>
using namespace std;
int F(int x)
{
  return (x*x-90)*(x*x-90)+6;
}
int main()
{
  int a, b, t, M, R;
  a = -19; b = 19;
  M = a; R = F(a);
  for (t=a; t<=b; ++t) {
    if (F(t) <= R) {
      M = t; R = F(t);
    }
  }
  cout << R-M;
  return 0;
}
```

Алгоритмический язык

```
алг
нач
  цел a, b, t, M, R
  a := -19; b := 19
  M := a; R := F(a)
  нц для t от a до b
    если F(t) <= R
      то M := t; R := F(t)
    все
  кц
  вывод R-M
кон
алг цел F(цел x)
нач
  знач := (x*x-90)*(x*x-90) + 6
кон
```

Python

```
def F(x):
  return (x*x-90)*(x*x-90) + 6
a=-19; b=19
M=a; R=F(a)
for t in range(a,b+1):
  if F(t) <= R:
    M=t; R=F(t)
print(R-M)
```

Ответ: _____.

© СтатГрад 2019−2020 уч. г. Публикация в интернете или печатных изданиях без письменного согласия СтатГрад запрещена

22 Исполнитель РазДва преобразует число на экране.
У исполнителя есть две команды, которым присвоены номера:
1. Прибавить 1
2. Умножить на 2
Первая команда увеличивает число на экране на 1, вторая умножает его на 2.
Программа для исполнителя РазДва – это последовательность команд.
Сколько существует программ, которые преобразуют исходное **число 3 в число 60**, и при этом траектория вычислений **содержит числа 13** и **30**?
Траектория вычислений – это последовательность результатов выполнения всех команд программы. Например, для программы **212** при исходном числе 4 траектория будет состоять из чисел 8, 9, 18.

Ответ: _____.

23 Сколько существует различных наборов значений логических переменных $x_1, x_2, \ldots x_8, y_1, y_2, \ldots y_8$, которые удовлетворяют всем перечисленным ниже условиям?
$(x_1 \to x_2) \wedge (y_2 \to y_1) = 1$
$(x_2 \to x_3) \wedge (y_3 \to y_2) = 1$
…
$(x_7 \to x_8) \wedge (y_8 \to y_7) = 1$
$(y_8 \to x_8) = 1$
В ответе **<u>не нужно</u>** перечислять все различные наборы значений переменных $x_1, x_2, \ldots x_8, y_1, y_2, \ldots y_8$, при которых выполнена данная система равенств. В качестве ответа Вам нужно указать количество таких наборов.

Ответ: _____.

© СтатГрад 2019−2020 уч. г. Публикация в интернете или печатных изданиях без письменного согласия СтатГрад запрещена

Часть 2

Для записи ответов на задания этой части (24–27) используйте отдельный лист. Запишите сначала номер задания (24, 25 и т. д.), а затем – полное решение. Ответы записывайте чётко и разборчиво.

24 Дано целое положительное число *N*. Необходимо найти и вывести количество и сумму цифр, кратных 3, в десятичной записи *N*. Если кратных 3 цифр в числе нет, нужно вывести слово "NO".
Например, для $N = 1960$ нужно вывести числа 3 (в числе три кратные 3 цифры) и 15 (9 + 6 + 0 = 15), а для $N = 1812$ – слово "NO".
Для решения этой задачи ученик написал программу, но, к сожалению, его программа неправильная.

Ниже эта программа для Вашего удобства приведена на пяти языках программирования.

Бейсик

```
DIM N, D, K, S AS INTEGER
INPUT N
K = 0
S = 0
WHILE N > 10
    D = N MOD 10
    IF D MOD 3 = 0 THEN
        K = K + 1
        S = S + D
    END IF
    N = N \ 10;
WEND
IF S > 0 THEN
    PRINT K, S
ELSE
    PRINT "NO"
END IF
```

Python

```
n = int(input())
k = 0
s = 0
while n>10:
    d = n % 10
    if d % 3 == 0:
        k += 1
        s += d
    n = n // 10
if s > 0:
    print(k,s)
else:
    print("NO")
```

© СтатГрад 2019−2020 уч. г. Публикация в интернете или печатных изданиях без письменного согласия СтатГрад запрещена

Алгоритмический язык

```
алг
нач
    цел n, d, k, s
    ввод n
    k := 0
    s := 0
    нц пока n > 10
        d := mod(n,10)
        если mod(d,3)=0 то
            k := k + 1
            s := s + d
        все
        n := div(n,10)
    кц
    если s > 0 то
        вывод k, ' ', s
    иначе
        вывод "NO"
    все
кон
```

Паскаль

```
var n, d, k, s: integer;
begin
    readln(n);
    k := 0;
    s := 0;
    while n > 10 do begin
        d := n mod 10;
        if d mod 3 = 0 then begin
            k := k + 1;
            s := s + d
        end;
        n := n div 10
    end;
    if s > 0 then
        write(k, ' ', s)
    else
        write('NO')
end.
```

C++

```
#include <iostream>
using namespace std;
int main() {
    int n, d, k, s;
    cin >> n;
    k = 0;
    s = 0;
    while (n > 10) {
        d = n % 10;
        if (d % 3 == 0) {
            ++k;
            s += d;
        }
        n /= 10;
    }
    if (s > 0)
        cout << k << ' ' << s;
    else
        cout << "NO";
    return 0;
}
```

© СтатГрад 2019−2020 уч. г. Публикация в интернете или печатных изданиях без письменного согласия СтатГрад запрещена

Последовательно выполните следующее.

1. Напишите, что выведет эта программа при вводе $N = 3961$.
2. Приведите пример трёхзначного числа N, содержащего хотя бы одну кратную 3 цифру, при вводе которого программа выведет верный ответ.
3. Найдите в программе все ошибки (известно, что их не больше двух) и исправьте их. Для каждой ошибки выпишите строку, в которой она допущена, и приведите эту же строку в исправленном виде.

Достаточно указать ошибки и способ их исправления для одного языка программирования.

Обратите внимание: Вам нужно исправить приведённую программу, а не написать свою. Вы можете только заменять ошибочные строки, но не можете удалять строки или добавлять новые. Заменять следует только ошибочные строки: за исправления, внесённые в строки, не содержащие ошибок, баллы будут снижаться.

25 Дан массив, содержащий 2019 положительных целых чисел, не превышающих 15 000. Необходимо найти количество нечётных элементов массива, кратных 3, заменить все чётные элементы, не кратные 3, на это количество и вывести изменённый массив. Например, для исходного массива из пяти элементов 33, 89, 27, 92, 48 программа должна вывести числа 33, 89, 27, 2, 48.

Напишите на одном из языков программирования программу для решения этой задачи.

Исходные данные объявлены так, как показано ниже. Запрещается использовать переменные, не описанные ниже, но разрешается не использовать часть из описанных.

Бейсик	**Python**

`CONST N=2019`
`DIM A(N) AS INTEGER`
`DIM I, M, K AS INTEGER`
`FOR I = 1 TO N`
`  INPUT A(I)`
`NEXT I`
…
`END`
	`# кроме уже указанных`
	`# допускается использование`
	`# целочисленных переменных`
	`# m, k`
	`a = []`
	`N = 2019`
	`for i in range(0, N):`
	`  a.append(int(input()))`
	…

© СтатГрад 2019−2020 уч. г. Публикация в интернете или печатных изданиях без письменного согласия СтатГрад запрещена

Алгоритмический язык	**Паскаль**

алг
нач
  цел N=2019
  целтаб a[1:N]
  цел i, m, k
  нц для i от 1 до N
  ввод a[i]
  кц
  …
Кон
	const
	  N=2019;
	var
	  a: array [1..N] of integer;
	  i, m, k: integer;
	begin
	  for i:=1 to N do
	  readln(a[i]);
	  …
	end.

C++

```
#include <iostream>
using namespace std;
const int N=2019;
int main(){
    int a[N];
    int i, m, k;
    for (i=0; i<N; ++i)
        cin >> a[i];
    …
    return 0;
}
```

В качестве ответа Вам необходимо привести фрагмент программы, который должен находиться на месте многоточия. Вы можете записать решение также на другом языке программирования (укажите название и используемую версию языка программирования, например Free Pascal 2.6). В этом случае Вы должны использовать те же самые исходные данные и переменные, какие были предложены в условии.

26 Два игрока, Петя и Ваня, играют в следующую игру. Перед игроками лежат две кучи камней. Игроки ходят по очереди, первый ход делает Петя. За один ход игрок может **добавить** в одну из куч **один камень** или **увеличить** количество камней **в куче в три раза**. Например, пусть в одной куче 6 камней, а в другой 9 камней; такую позицию мы будем обозначать (6, 9). За один ход из позиции (6, 9) можно получить любую из четырёх позиций: (7, 9), (18, 9), (6, 10), (6, 27). Чтобы делать ходы, у каждого игрока есть неограниченное количество камней.
Игра завершается в тот момент, когда суммарное количество камней в кучах становится не менее 88. Победителем считается игрок, сделавший последний ход, то есть первым получивший позицию, в которой в кучах будет 88 или больше камней.
В начальный момент в первой куче было 8 камней, во второй куче – S камней, $1 \le S \le 79$.

© СтатГрад 2019−2020 уч. г. Публикация в интернете или печатных изданиях без письменного согласия СтатГрад запрещена

Будем говорить, что игрок имеет *выигрышную стратегию*, если он может выиграть при любых ходах противника. Описать стратегию игрока – значит описать, какой ход он должен сделать в любой ситуации, которая ему может встретиться при различной игре противника. В описание выигрышной стратегии не следует включать ходы играющего по ней игрока, которые не являются для него безусловно выигрышными, то есть не гарантируют выигрыш независимо от игры противника.

Выполните следующие задания.

Задание 1.

а) Назовите все значения S, при которых Петя может выиграть первым ходом.

б) Петя сделал неудачный первый ход, после которого Ваня выиграл своим первым ходом. Назовите минимальное значение S, при котором это возможно.

Задание 2.

Укажите такое значение S, при котором у Пети есть выигрышная стратегия, причём Петя не может выиграть первым ходом, но может выиграть своим вторым ходом независимо от того, как будет ходить Ваня. Для указанного значения S опишите выигрышную стратегию Пети.

Задание 3.

Укажите такое значение S, при котором у Вани есть выигрышная стратегия, позволяющая ему выиграть первым или вторым ходом при любой игре Пети, и при этом у Вани нет стратегии, которая позволит ему гарантированно выиграть первым ходом.

Для указанного значения S опишите выигрышную стратегию Вани. Постройте дерево всех партий, возможных при этой выигрышной стратегии Вани (в виде рисунка или таблицы). В узлах дерева указывайте игровые позиции. Дерево не должно содержать партий, невозможных при реализации выигрывающим игроком своей выигрышной стратегии. Например, полное дерево игры не будет верным ответом на это задание.

27 Дана последовательность N целых положительных чисел. Рассматриваются все пары элементов последовательности, сумма которых делится на $m = 80$. Среди всех таких пар нужно найти и вывести пару с максимальным произведением элементов. Если одинаковое максимальное произведение имеют несколько пар, можно вывести любую из них. Если подходящих пар в последовательности нет, нужно вывести два нуля.

Описание входных и выходных данных

В первой строке входных данных задаётся количество чисел N ($2 \le N \le 10\,000$). В каждой из последующих N строк записано одно натуральное число, не превышающее 10 000.

© СтатГрад 2019−2020 уч. г. Публикация в интернете или печатных изданиях без письменного согласия СтатГрад запрещена

Пример входных данных:

```
8
10
30
50
40
60
70
90
80
```

Пример выходных данных для приведённого выше примера входных данных:

```
70 90
```

Пояснение. Из данных восьми чисел можно составить три пары, удовлетворяющие условию: (10, 70), (30, 50), (70, 90). Наибольшее произведение получается в паре (70, 90).

Напишите эффективную по времени и по памяти программу для решения этой задачи.

Программа считается эффективной по времени, если при одновременном увеличении количества исходных чисел N и параметра m в k раз время работы программы увеличивается не более чем в k раз.

Программа считается эффективной по памяти, если память, необходимая для хранения всех переменных программы, не превышает 4 Кбайт и не увеличивается с ростом N.

Максимальная оценка за правильную (не содержащую синтаксических ошибок и дающую правильный ответ при любых допустимых входных данных) программу, эффективную по времени и по памяти, – 4 балла.

Максимальная оценка за правильную программу, эффективную только по времени или только по памяти, – 3 балла.

Максимальная оценка за правильную программу, не удовлетворяющую требованиям эффективности, – 2 балла.

Вы можете сдать **одну** или **две** программы решения задачи. Если Вы сдадите две программы, каждая из них будет оцениваться независимо от другой, итоговой станет **бóльшая** из двух оценок.

Перед текстом программы кратко опишите алгоритм решения. Укажите использованный язык программирования и его версию.

© СтатГрад 2019−2020 уч. г. Публикация в интернете или печатных изданиях без письменного согласия СтатГрад запрещена

Тренировочная работа №1 по ИНФОРМАТИКЕ
11 класс
23 сентября 2019 года
Вариант ИН1910104

Выполнена: ФИО_____ класс _____

Инструкция по выполнению работы

Работа по информатике состоит из двух частей, включающих в себя 27 заданий. Часть 1 содержит 23 задания с кратким ответом. Часть 2 содержит 4 задания с развёрнутым ответом.

На выполнение работы отводится 3 часа 55 минут (235 минут).

Ответы к заданиям 1–23 записываются в виде числа, последовательности букв или цифр.

Для выполнения заданий 24–27 Вам необходимо написать развёрнутый ответ в произвольной форме.

При выполнении заданий можно пользоваться черновиком. **Записи в черновике не учитываются при оценивании работы.**

Баллы, полученные Вами за выполненные задания, суммируются. Постарайтесь выполнить как можно больше заданий и набрать наибольшее количество баллов.

Желаем успеха!

© СтатГрад 2019−2020 уч. г. Публикация в интернете или печатных изданиях без письменного согласия СтатГрад запрещена

В заданиях используются следующие соглашения.

1. Обозначения для логических связок (операций):
a) *отрицание* (инверсия, логическое НЕ) обозначается ¬ (например, ¬A);
b) *конъюнкция* (логическое умножение, логическое И) обозначается /\ (например, A /\ B) либо & (например, A & B);
c) *дизъюнкция* (логическое сложение, логическое ИЛИ) обозначается \/ (например, A \/ B) либо | (например, A | B);
d) *следование* (импликация) обозначается → (например, A → B);
e) *тождество* обозначается ≡ (например, A ≡ B); выражение A ≡ B истинно тогда и только тогда, когда значения A и B совпадают (либо они оба истинны, либо они оба ложны);
f) символ 1 используется для обозначения истины (истинного высказывания); символ 0 – для обозначения лжи (ложного высказывания).

2. Два логических выражения, содержащие переменные, называются *равносильными* (эквивалентными), если значения этих выражений совпадают при любых значениях переменных. Так, выражения A → B и (¬A) \/ B равносильны, а A \/ B и A /\ B неравносильны (значения выражений разные, например, при A = 1, B = 0).

3. Приоритеты логических операций: инверсия (отрицание), конъюнкция (логическое умножение), дизъюнкция (логическое сложение), импликация (следование), тождество. Таким образом, ¬A /\ B \/ C /\ D означает то же, что и ((¬A) /\ B) \/ (C /\ D).
Возможна запись A /\ B /\ C вместо (A /\ B) /\ C. То же относится и к дизъюнкции: возможна запись A \/ B \/ C вместо (A \/ B) \/ C.

4. Обозначения Мбайт и Кбайт используются в традиционном для информатики смысле – как обозначения единиц измерения, соотношение которых с единицей «байт» выражается степенью двойки.

© СтатГрад 2019−2020 уч. г. Публикация в интернете или печатных изданиях без письменного согласия СтатГрад запрещена

Часть 1

Ответами к заданиям 1–23 являются число, последовательность букв или цифр. Впишите ответы в указанном месте <u>без пробелов, запятых и других дополнительных символов</u>.

1 Сколько существует натуральных чисел x, для которых выполняется неравенство $270_8 < x < \mathrm{BA}_{16}$?

Ответ: _____.

2 Логическая функция F задаётся выражением:

$$((x \to y) \vee (y \equiv w)) \wedge ((x \vee z) \equiv w).$$

Дан частично заполненный фрагмент, содержащий **неповторяющиеся** строки таблицы истинности функции F.

Определите, какому столбцу таблицы истинности соответствует каждая из переменных w, x, y, z.

Переменная 1	**Переменная 2**	**Переменная 3**	**Переменная 4**	**Функция**
???	**???**	**???**	**???**	***F***
1	0	0	1	1
0			1	1
	1	0		1

В ответе напишите буквы w, x, y, z в том порядке, в котором идут соответствующие им столбцы (сначала буква, соответствующая первому столбцу, затем буква, соответствующая второму столбцу, и т. д.). Буквы в ответе пишите подряд, никаких разделителей между буквами ставить не нужно.

Пример. Пусть задано выражение $x \to y$, зависящее от двух переменных – x и y, и фрагмент таблицы истинности:

Переменная 1	**Переменная 2**	**Функция**
???	**???**	***F***
0	1	0

Тогда первому столбцу соответствует переменная y, а второму столбцу – переменная x. В ответе нужно написать: yx.

Ответ: _____.

© СтатГрад 2019−2020 уч. г. Публикация в интернете или печатных изданиях без письменного согласия СтатГрад запрещена

3

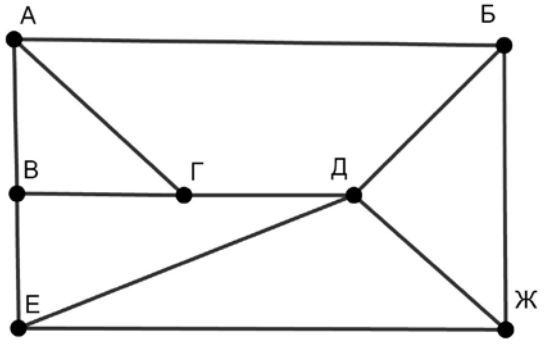

На рисунке схема дорог изображена в виде графа, в таблице содержатся сведения о длине этих дорог в километрах.

	П1	**П2**	**П3**	**П4**	**П5**	**П6**	**П7**
П1			11	13	24		
П2				14	18		21
П3	11					10	12
П4	13	14			16	6	
П5	24	18		16			
П6			10	6			9
П7		21	12			9	

Так как таблицу и схему рисовали независимо друг от друга, нумерация населённых пунктов в таблице никак не связана с буквенными обозначениями на графе. Известно, что длина дороги АГ меньше, чем длина дороги ВГ. Определите длину дороги ЕЖ. В ответе запишите целое число – длину дороги в километрах.

Ответ: _____.

© СтатГрад 2019−2020 уч. г. Публикация в интернете или печатных изданиях без письменного согласия СтатГрад запрещена

4 Даны фрагменты двух таблиц из базы данных. Каждая строка таблицы 2 содержит информацию о ребёнке и об одном из его родителей. Информация представлена значением поля ID в соответствующей строке таблицы 1. На основании имеющихся данных определите ID женщины, имевшей в момент достижения 25 полных лет наибольшее количество племянников и племянниц. При вычислении ответа учитывайте только информацию из приведённых фрагментов таблиц.

Примечание. Племянник (племянница) – сын (дочь) родного брата или сестры. Братья и сёстры считаются родными, если у них есть хотя бы один общий родитель (отец или мать).

Таблица 1

ID	Фамилия_И.О.	Пол	Дата рождения
162	Горбатко С.И.	Ж	09.05.1968
169	Гречко Е.И.	Ж	11.11.1993
253	Попович П.Н.	М	12.05.1999
351	Климук А.П.	Ж	13.04.1940
394	Попович Н.И.	Ж	08.09.1971
529	Савиных Г.А.	Ж	13.11.2017
609	Климук Н.П.	Ж	24.08.2016
717	Горбатко М.И.	М	17.06.1988
748	Климук О.И.	М	14.07.1964
807	Климук И.П.	М	01.03.2012
844	Савиных А.О.	Ж	22.12.1991
918	Горбатко Н.И.	М	12.04.1998
949	Климук П.О.	М	19.10.1988
966	Климук И.С.	Ж	15.02.1966
…	…	…	

Таблица 2

ID_Родителя	ID_Ребёнка
351	162
162	169
394	253
351	394
844	529
949	609
162	717
351	748
949	807
748	844
966	844
162	918
748	949
966	949
…	…

Ответ: _____.

5 По каналу связи передаются сообщения, содержащие только заглавные латинские буквы. Для передачи используется двоичный код, удовлетворяющий условию Фано. Кодовые слова для некоторых букв известны: A – 101, B – 010, C – 00, D – 1001, E – 111, F – 0110. Укажите кратчайшее возможное кодовое слово для буквы N. Если таких кодов несколько, укажите код с наименьшим числовым значением.

Примечание. Условие Фано означает, что ни одно кодовое слово не является началом другого кодового слова.

Ответ: _____.

© СтатГрад 2019−2020 уч. г. Публикация в интернете или печатных изданиях без письменного согласия СтатГрад запрещена

6 Автомат обрабатывает натуральное число N ($128 \le N \le 255$) по следующему алгоритму:

1. Строится восьмибитная двоичная запись числа N.
2. Все цифры двоичной записи заменяются на противоположные (0 на 1, 1 на 0).
3. Полученное число переводится в десятичную запись.
4. Из исходного числа вычитается полученное, разность выводится на экран.

Пример. Дано число $N = 131$. Алгоритм работает следующим образом:

1. Восьмибитная двоичная запись числа N: 10000011.
2. Все цифры заменяются на противоположные, новая запись: 01111100.
3. Десятичное значение полученного числа: 124.
4. На экран выводится число: 131 – 124 = 7.

Какое число нужно ввести в автомат, чтобы в результате получилось 105?

Ответ: _____.

7 Дан фрагмент электронной таблицы:

	A	B	C	D	E	F
1	10	20	30	40	50	60
2	70	80	90	100	200	300
3	=$E1 + D4	500	600	700	800	900
4	1200	1400		1800	2000	2200
5	2400	2600	2800	3000	4000	5000
6	6000	7000	8000	9000	9300	9600

Формулу из ячейки A3 скопировали в ячейку C4. Какое числовое значение появится в ячейке C4 после копирования?

Примечание. Знак $ обозначает абсолютную адресацию.

Ответ: _____.

© СтатГрад 2019−2020 уч. г. Публикация в интернете или печатных изданиях без письменного согласия СтатГрад запрещена

8 Запишите число, которое будет напечатано в результате выполнения следующей программы. Для Вашего удобства программа представлена на пяти языках программирования.

Бейсик

```
DIM S, N AS INTEGER
S = 3
N = 1
WHILE S < 80
  S = S + 13
  N = N * 2
WEND
PRINT N
```

Python

```
s = 3
n = 1
while s < 80:
  s = s + 13
  n = n * 2
print(n)
```

Алгоритмический язык

```
алг
нач
  цел s, n
  s := 3
  n := 1
  нц пока s < 80
    s := s + 13
    n := n * 2
  кц
  вывод n
кон
```

Паскаль

```
var s, n: integer;
begin
  s := 3;
  n := 1;
  while s < 80 do begin
    s := s + 13;
    n := n * 2
  end;
  writeln(n)
end.
```

C++

```
#include <iostream>
using namespace std;
int main()
{
  int s = 3, n = 1;
  while (s < 80) {
    s = s + 13;
    n = n * 2;
  }
  cout << n;
  return 0;
}
```

Ответ: _____.

© СтатГрад 2019−2020 уч. г. Публикация в интернете или печатных изданиях без письменного согласия СтатГрад запрещена

9 В информационной системе хранятся изображения размером 224 x 128 пикселей, содержащие не более 64 различных цветов. Коды пикселей записываются подряд, никакая дополнительная информация об изображении не сохраняется, данные не сжимаются. Сколько Кбайт нужно выделить для хранения одного изображения? В ответе укажите только целое число – количество Кбайт, единицу измерения указывать не надо.

Ответ: _____.

10 Петя составляет 6-буквенные коды из букв П, Е, Т, Я. Каждую букву можно использовать любое количество раз или совсем не использовать, при этом нельзя ставить подряд две гласные или две согласные. Сколько различных кодов может составить Петя?

Ответ: _____.

© СтатГрад 2019−2020 уч. г. Публикация в интернете или печатных изданиях без письменного согласия СтатГрад запрещена

11 Ниже на пяти языках программирования записан рекурсивный алгоритм F.

Бейсик

```
SUB F(n)
  PRINT n;
  IF n > 3 THEN
    F(n - 1)
    F(n \ 2)
  END IF
END SUB
```

Паскаль

```
procedure F(n: integer);
begin
  write(n);
  if n > 3 then begin
    F(n - 1);
    F(n div 2)
  end
end;
```

C++

```
void F(int n)
{
  std::cout << n;
  if (n > 3) {
    F(n - 1);
    F(n / 2);
  }
}
```

Python

```
def F(n):
  print(n, end='')
  if n > 3:
    F(n - 1)
    F(n // 2)
```

Алгоритмический язык

```
алг F(цел n)
нач
  вывод n
  если n > 3 то
    F(n - 1)
    F(div(n,2))
  все
кон
```

Запишите подряд без пробелов и разделителей все числа, которые будут показаны на экране при выполнении вызова F(7). Числа должны быть записаны в том же порядке, в котором они выводятся на экран.

Ответ: _____.

© СтатГрад 2019−2020 уч. г. Публикация в интернете или печатных изданиях без письменного согласия СтатГрад запрещена

12 В терминологии сетей TCP/IP маской сети называется двоичное число, определяющее, какая часть IP-адреса узла сети относится к адресу сети, а какая – к адресу самого узла в этой сети. При этом в маске сначала (в старших разрядах) стоят единицы, а затем с некоторого места – нули. Обычно маска записывается по тем же правилам, что и IP-адрес – в виде четырёх байтов, причём каждый байт записывается в виде десятичного числа. Адрес сети получается в результате применения поразрядной конъюнкции к заданному IP-адресу узла и маске.
Например, если IP-адрес узла равен 231.32.255.131, а маска равна 255.255.240.0, то адрес сети равен 231.32.240.0.
Для узла с IP-адресом 98.162.71.123 адрес сети равен 98.162.71.96. Чему равен последний (самый правый) байт маски? Ответ запишите в виде десятичного числа.

Ответ: _____.

13 Каждый сотрудник предприятия получает электронный пропуск, на котором записаны личный код сотрудника, код подразделения и некоторая дополнительная информация. Личный код состоит из 19 символов, каждый из которых может быть одной из 14 допустимых заглавных букв или одной из 8 цифр (цифры 0 и 3 не используются). Для записи кода на пропуске отведено минимально возможное целое число байтов. При этом используют посимвольное кодирование, все символы кодируют одинаковым минимально возможным количеством битов. Код подразделения – натуральное число, не превышающее 1500, он записан на пропуске как двоичное число и занимает минимально возможное целое число байтов. Всего на пропуске хранится 36 байт данных. Сколько байтов выделено для хранения дополнительных сведений об одном сотруднике? В ответе запишите только целое число – количество байтов.

Ответ: _____.

© СтатГрад 2019−2020 уч. г. Публикация в интернете или печатных изданиях без письменного согласия СтатГрад запрещена

14 Исполнитель Редактор получает на вход строку цифр и преобразует её. Редактор может выполнять две команды, в обеих командах *v* и *w* обозначают цепочки цифр.

А) **заменить** (*v*, *w*).

Эта команда заменяет в строке первое слева вхождение цепочки *v* на цепочку *w*. Например, выполнение команды

заменить (111, 27)

преобразует строку 05111150 в строку 0527150.

Если в строке нет вхождений цепочки *v*, то выполнение команды **заменить** (*v*, *w*) не меняет эту строку.

Б) **нашлось** (*v*).

Эта команда проверяет, встречается ли цепочка *v* в строке исполнителя Редактор. Если она встречается, то команда возвращает логическое значение «истина», в противном случае возвращает значение «ложь». Строка исполнителя при этом не изменяется.

Цикл
    ПОКА *условие*
        последовательность команд
    КОНЕЦ ПОКА
выполняется, пока условие истинно.

Какая строка получится в результате применения приведённой ниже программы к строке, состоящей из 78 единиц?

НАЧАЛО
ПОКА **нашлось** (111)
    заменить (111, 2)
    заменить (222, 11)
КОНЕЦ ПОКА
КОНЕЦ

Ответ: _____.

© СтатГрад 2019−2020 уч. г. Публикация в интернете или печатных изданиях без письменного согласия СтатГрад запрещена

15

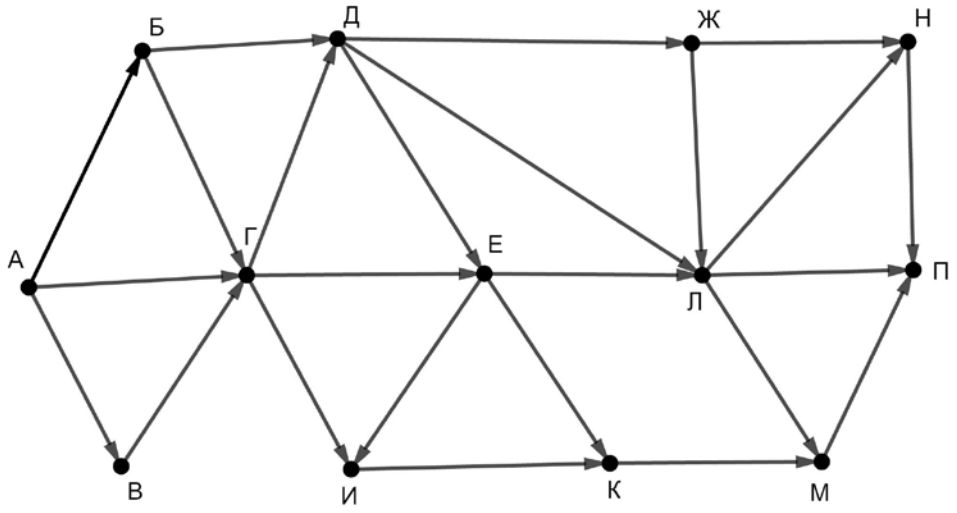

На рисунке – схема дорог, связывающих пункты А, Б, В, Г, Д, Е, Ж, И, К, Л, М, Н, П.

Сколько существует различных путей из пункта А в пункт П, проходящих через пункт Е и при этом не проходящих через пункт Л?

Ответ: _____.

16 Сколько единиц содержится в двоичной записи значения выражения $8^7 + 4^5 + 2^{10} - 32$?

Ответ: _____.

© СтатГрад 2019−2020 уч. г. Публикация в интернете или печатных изданиях без письменного согласия СтатГрад запрещена

17 В языке запросов поискового сервера для обозначения логической операции «ИЛИ» используется символ «|», а для логической операции «И» – символ «&». В таблице приведены запросы и количество найденных по ним страниц некоторого сегмента сети Интернет.

Запрос	**Найдено страниц (в тысячах)**
куб | *шар* | *луза*	159
куб & луза	0
шар	92
куб	58
луза	39
луза & шар	14

Какое количество страниц (в тысячах) будет найдено по запросу

шар & куб?

Считается, что все запросы выполнялись практически одновременно, так что набор страниц, содержащих все искомые слова, не изменялся за время выполнения запросов.

Ответ: _____.

18 Для какого наименьшего целого неотрицательного числа A выражение

$$(2x + 3y < A) \vee (x > y) \vee (y > 24)$$

тождественно истинно при любых целых неотрицательных x и y?

Ответ: _____.

© СтатГрад 2019−2020 уч. г. Публикация в интернете или печатных изданиях без письменного согласия СтатГрад запрещена